שָׁלוֹם כִּתָּה

א

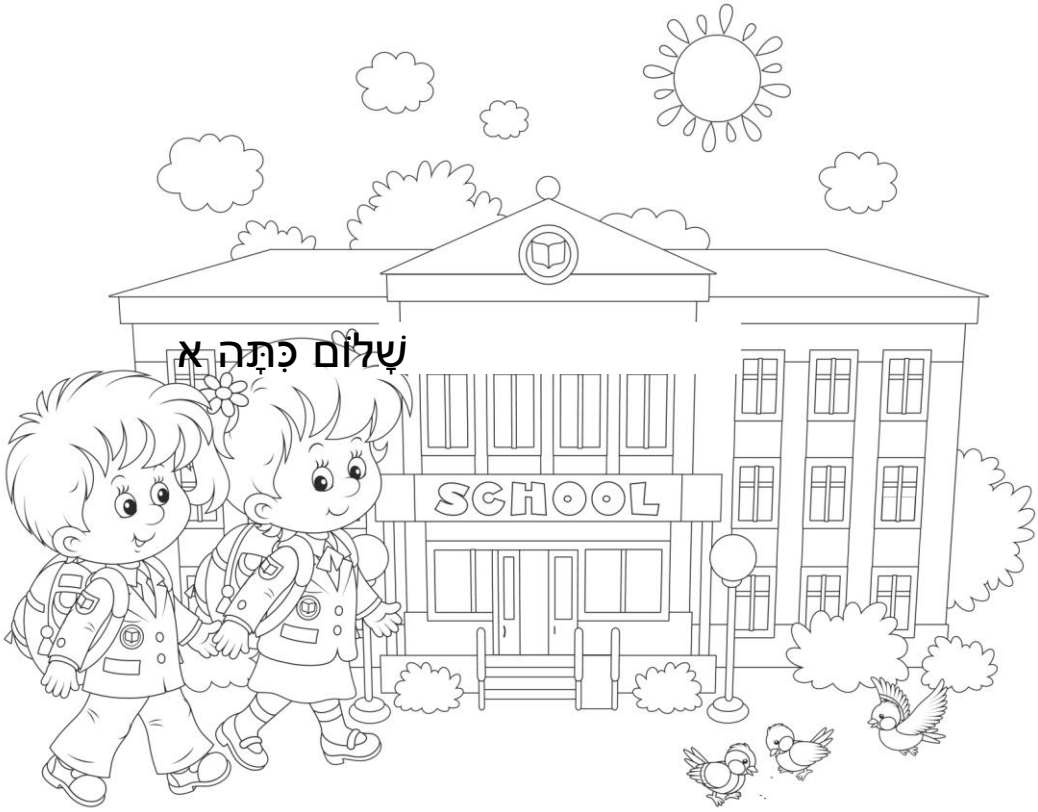

שָׁלוֹם כִּתָּה א

הַשֵּׁם שֶׁלִּי

_____

כל הזכויות שמורות לאלי ג'ורנו

הַצִּיּוּר הָרִאשׁוֹן שֶׁלִּי

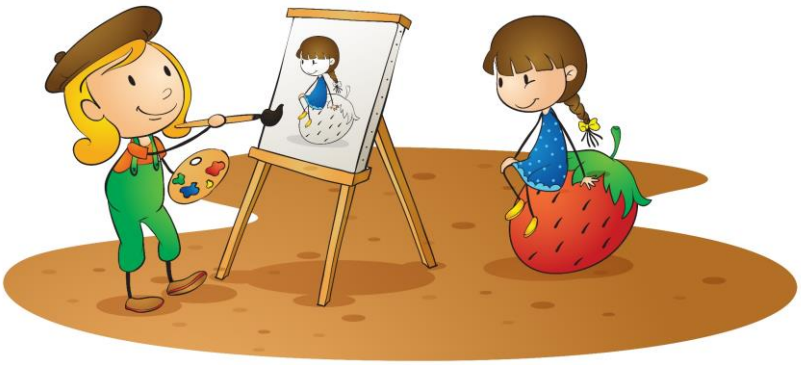

בְּכִתָּה א'

כל הזכויות שמורות לעמי ג'ורנו

לַמּוֹרָה שֶׁלִּי

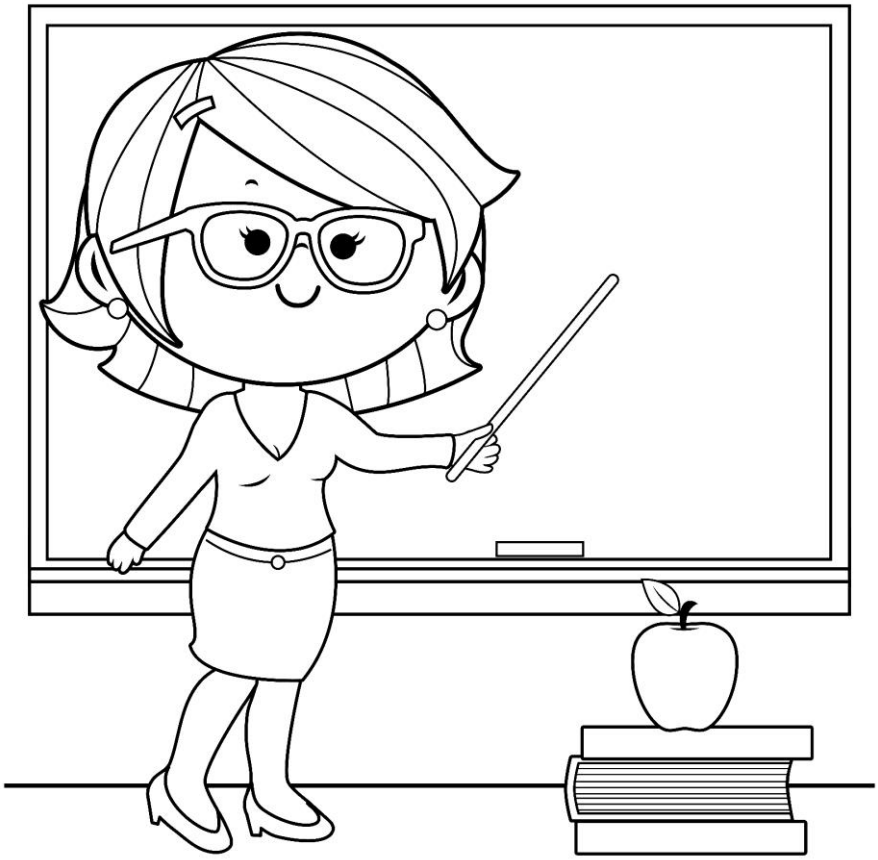

קוֹרְאִים

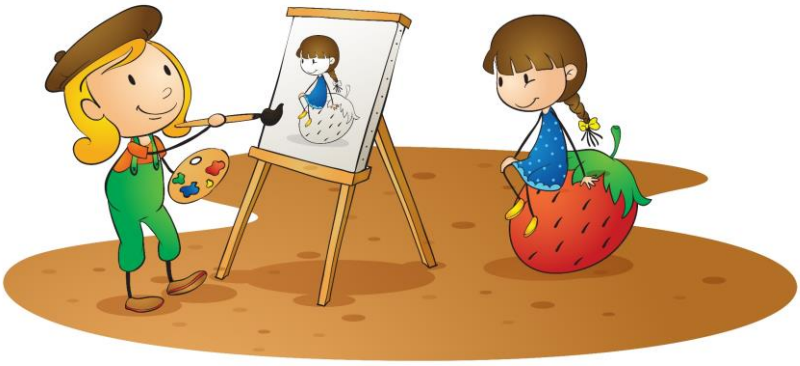

כל הזכויות שמורות לאלי ג'ורנו

צַיְּרוּ מַחְשָׁבוֹת שֶׁעָלוּ לָכֶם לִקְרַאת הָעֲלִיָּה לְכִתָּה א׳

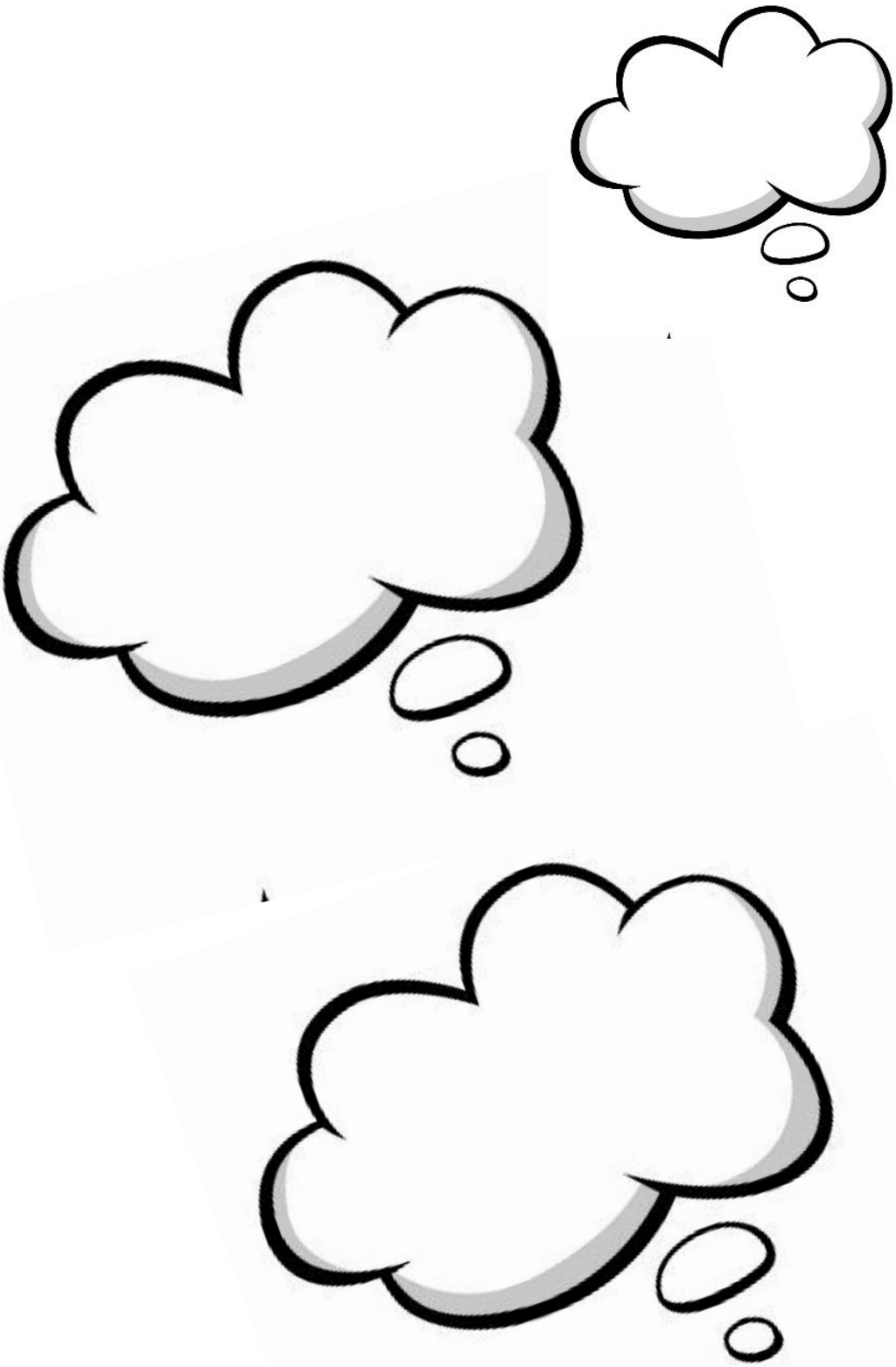

כל הזכויות שמורות לאלי ג'ורנו

כִּתְבוּ בַּשּׁוּרוֹת אוֹתִיּוֹת שֶׁאַתֶּם מַכִּירִים

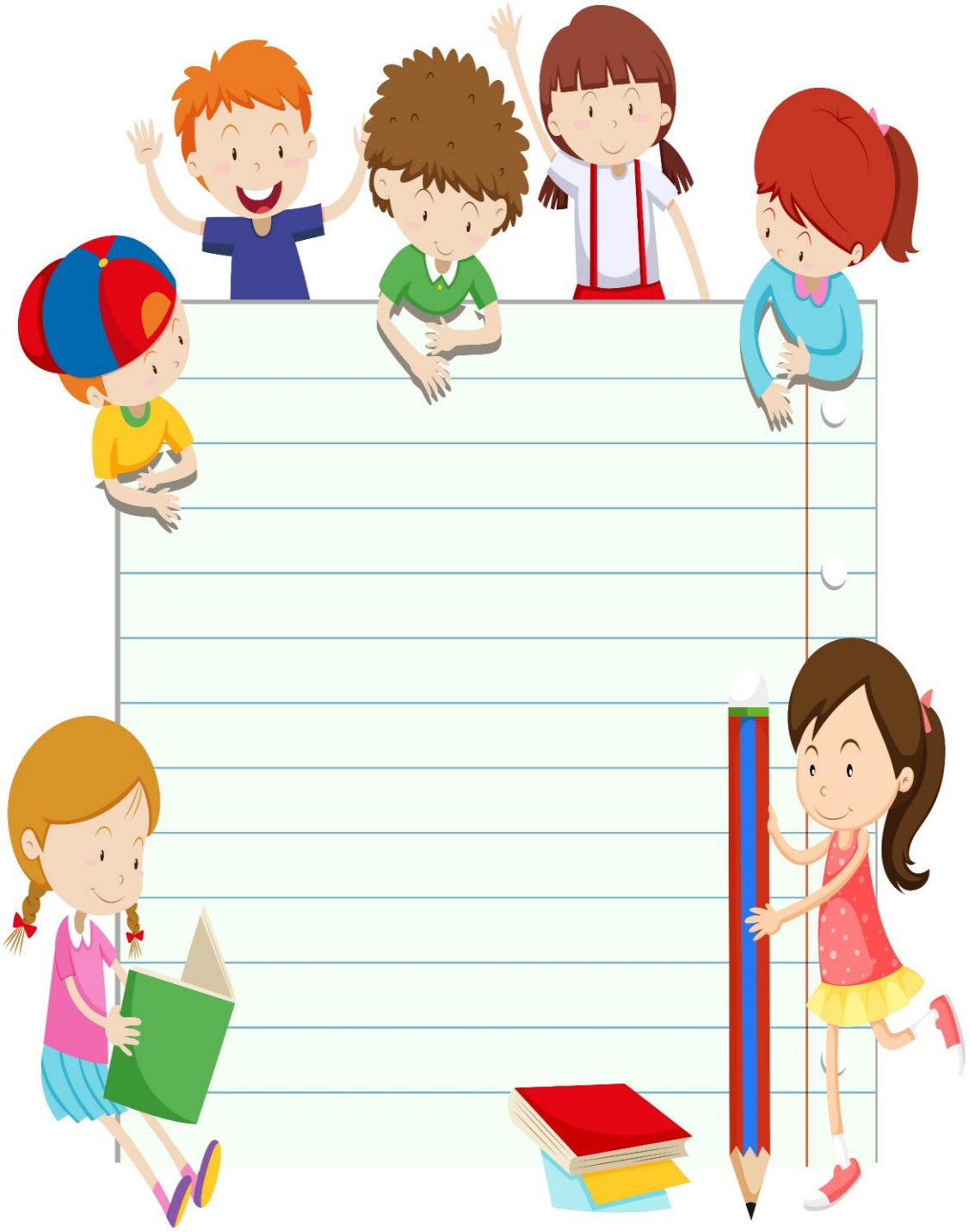

כל הזכויות שמורות לאלי ג'ורנו

צִבְעוּ אֶת הָאוֹתִיּוֹת

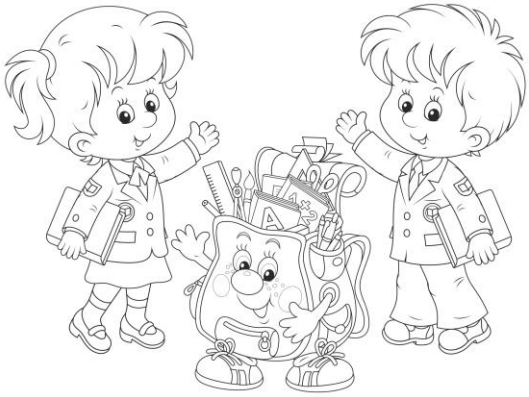

א ב ג ד ה ו

ז ח ט י כ ל

מ נ ס ע פ צ

ק ר ש ת

כל הזכויות שמורות למלי ג'ורנו

מוּדָעוּת פוֹנוֹלוֹגִית

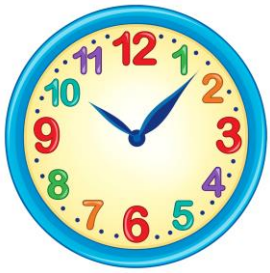

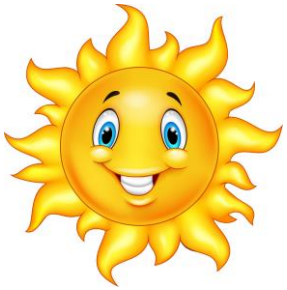

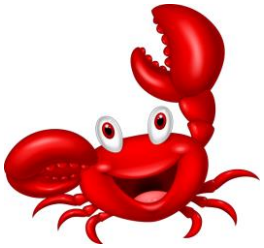

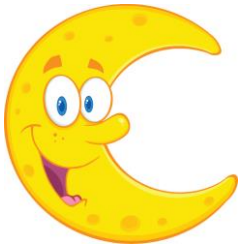

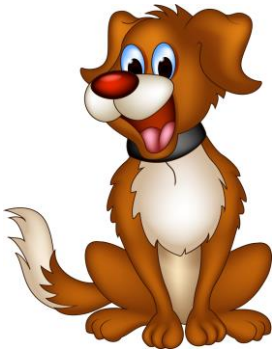

צוֹבְעִים צְלִילִים:

כל הזכויות שמורות לאלי ג'ורנו

מוּדָעוּת פּוֹנוֹלוֹגִית

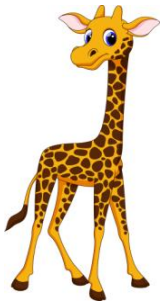

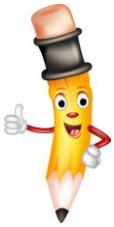

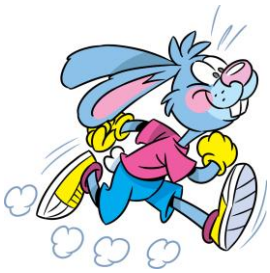

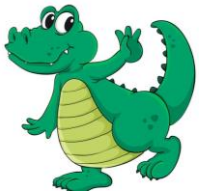

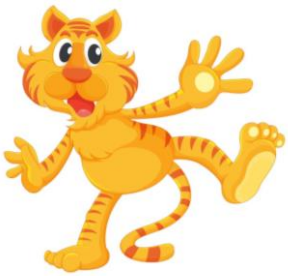

צוֹבְעִים צְלִילִים:

כל הזכויות שמורות לאלי ג'ורנו

מודעות פונולוגית

למי יש יותר צלילים?

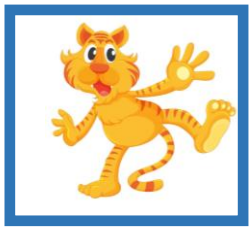

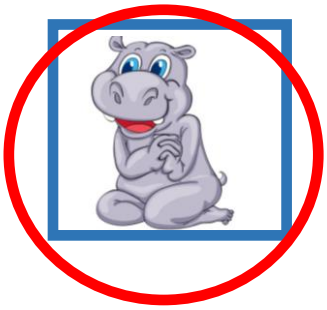

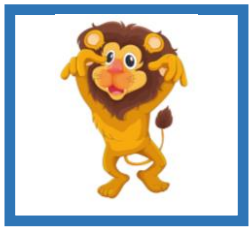

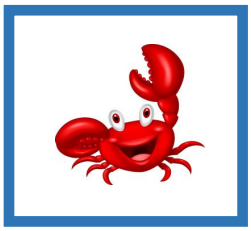

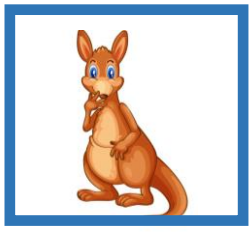

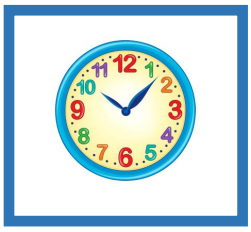

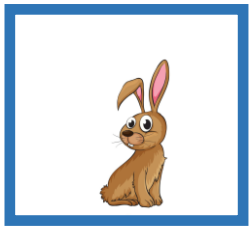

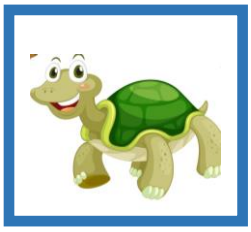

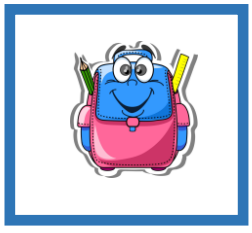

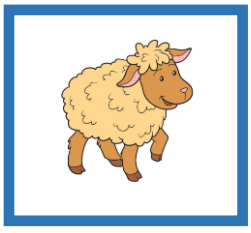

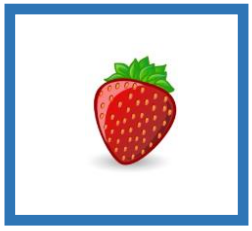

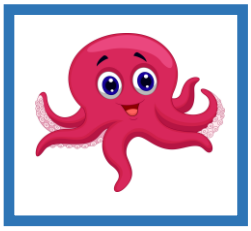

דוגמה: ח–תו–ל הי–פו–פו–ט–ם

כל הזכויות שמורות לאלי ג'ורנו

מוּדָעוּת פּוֹנוֹלוֹגִית

צליל פותח.

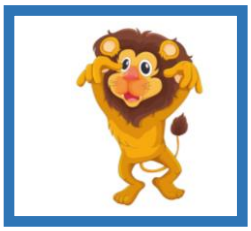

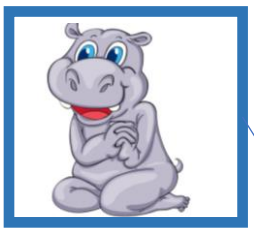

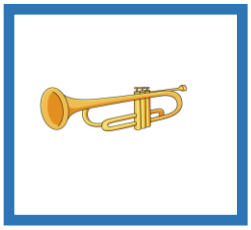

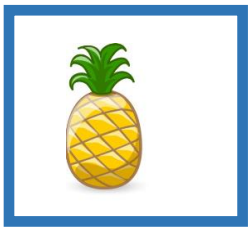

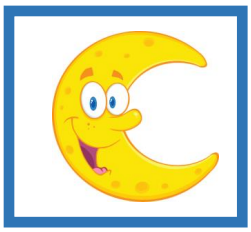

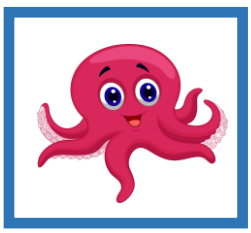

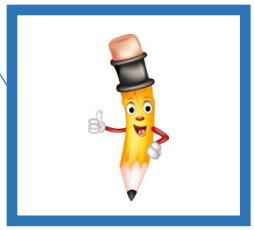

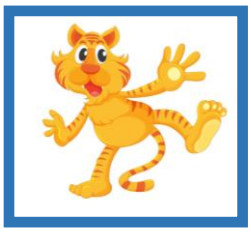

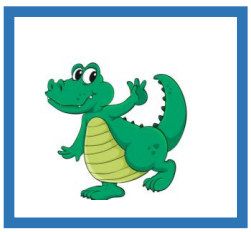

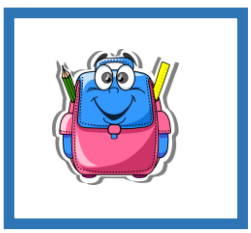

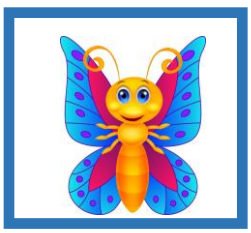

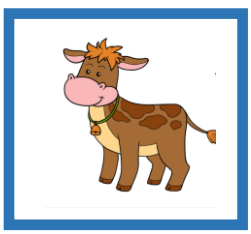

מִתְחוּ קַו מֵהָאוֹת לַתְּמוּנָה עִם הַצְּלִיל הַפּוֹתֵחַ הַמַּתְאִים..

כל הזכויות שמורות לאלי ג'ורנו

מוּדָעוּת פּוֹנוֹלוֹגִית

מִתְחוּ קַו מֵהָאוֹת לַתְּמוּנָה עִם הַצְּלִיל הַפּוֹתֵחַ הַמַּתְאִים.

ח

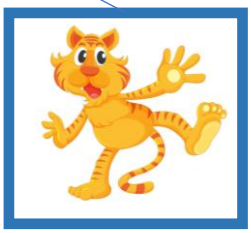

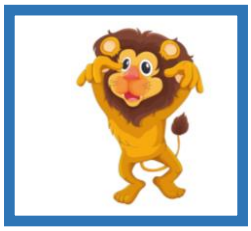

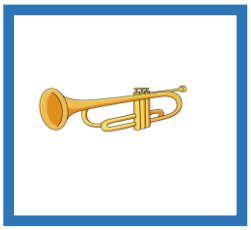

ו

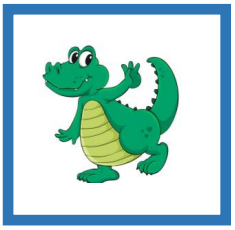

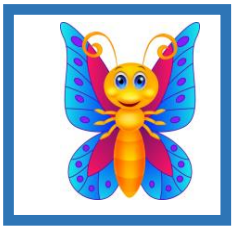

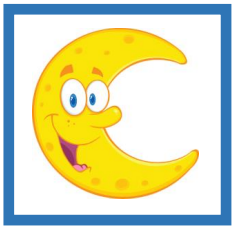

א

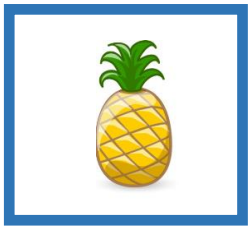

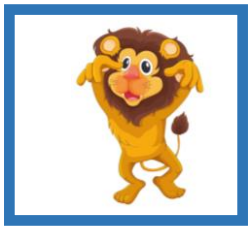

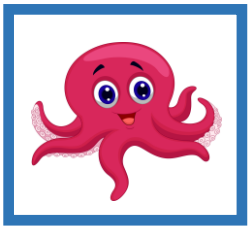

כל הזכויות שמורות לאלי ג'ורנו

מוּדָעוּת פּוֹנוֹלוֹגִית

מִתְחוּ קַו מֵהָאוֹת לַתְּמוּנָה עִם הַצְּלִיל הַפּוֹתֵחַ הַמַּתְאִים.

פ

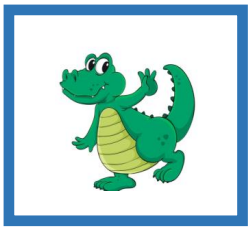
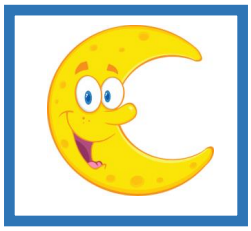
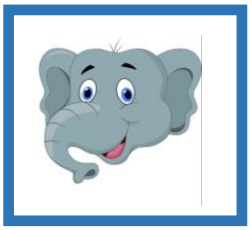

ד

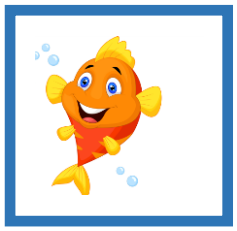
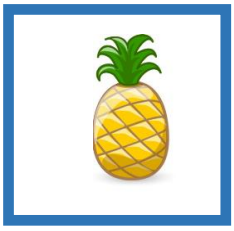
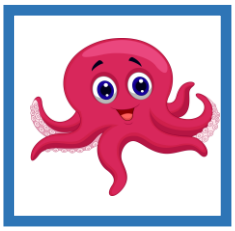

ח

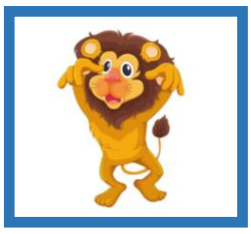
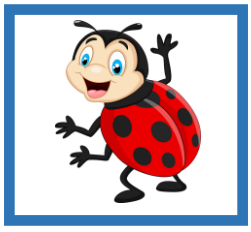
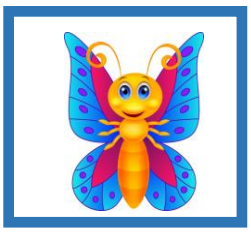

כל הזכויות שמורות לאלי ז'ורנו

כתב סתרים

א	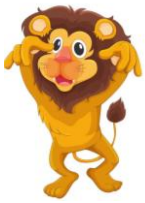	ט	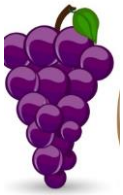	פ	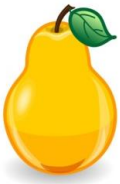	צ	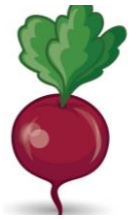
ב	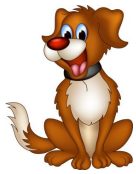	י	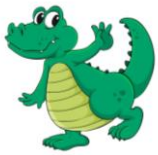	צ	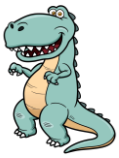	ף	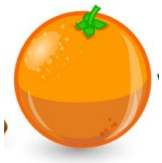
ג	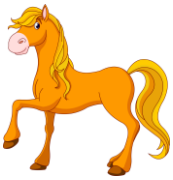	כ	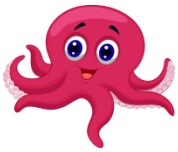	ק	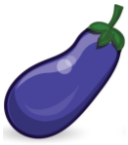	ן	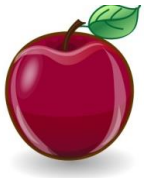
ד	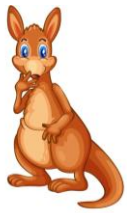	ל	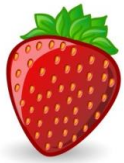	ר	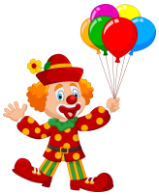	ר	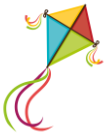
ה	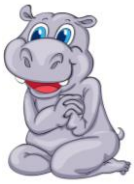	מ	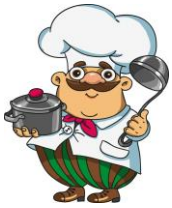	ש	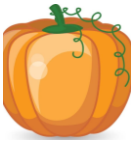		
ו	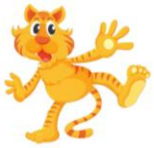	נ	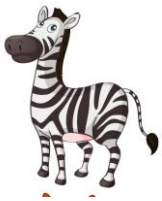	ת	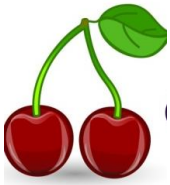		
ז	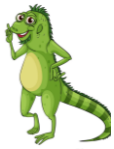	ס	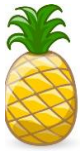	ם	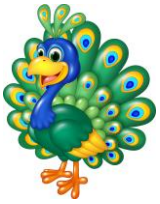		
ח	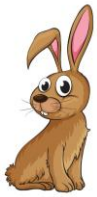	ע	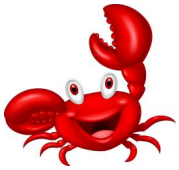				

כל הזכויות שמורות לאלי ג'ורנו

כתב סתרים

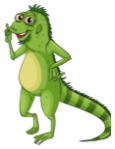
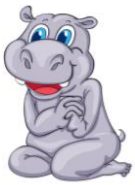
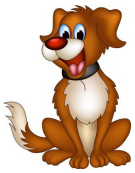

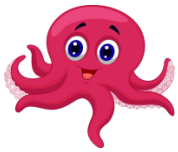
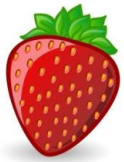
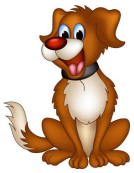

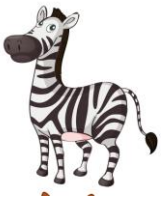
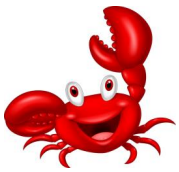
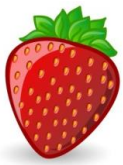

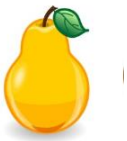
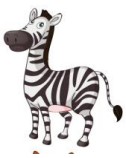
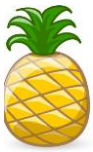

כל הזכויות שמורות למלי ג'ורנו

כתב סתרים

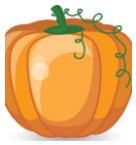
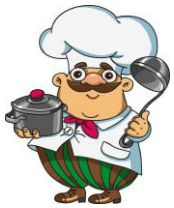
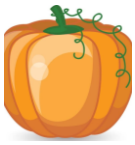

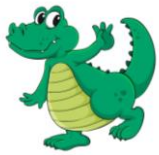
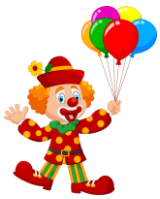
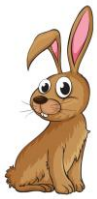

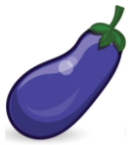
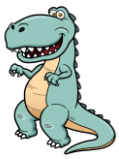
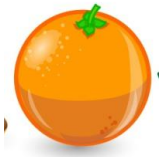

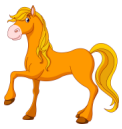
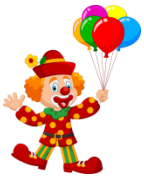
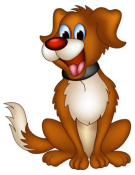

כל הזכויות שמורות לאלי ג'ורנו

כתב סתרים

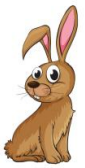
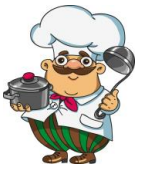
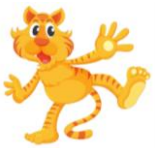
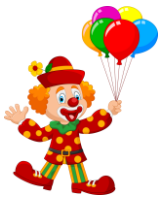

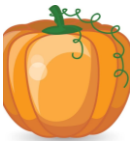
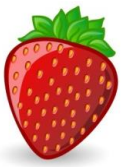
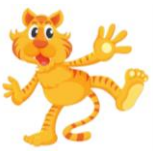
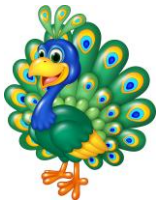

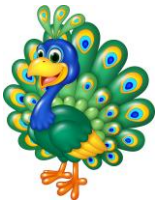
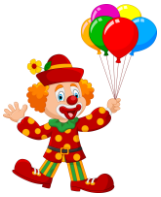
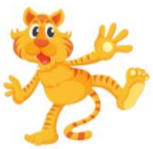
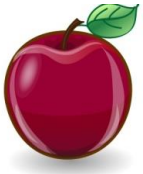

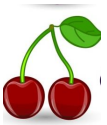
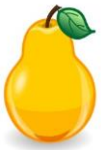
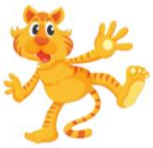
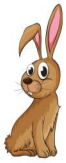

כל הזכויות שמורות למלי ג'ורנו

השלימו את האותיות החסרות:

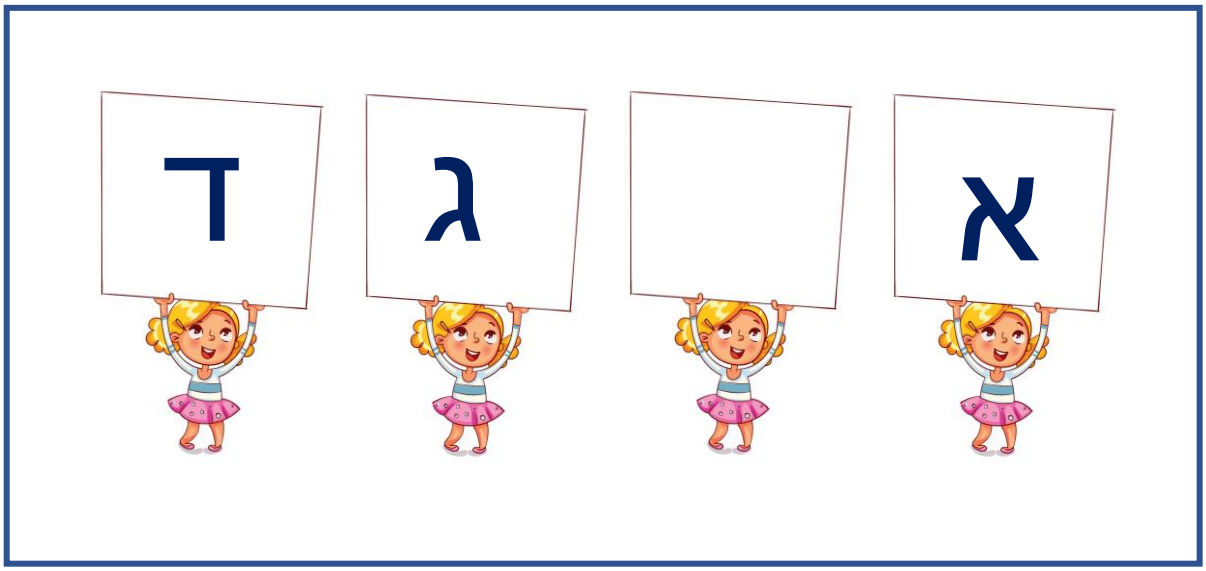

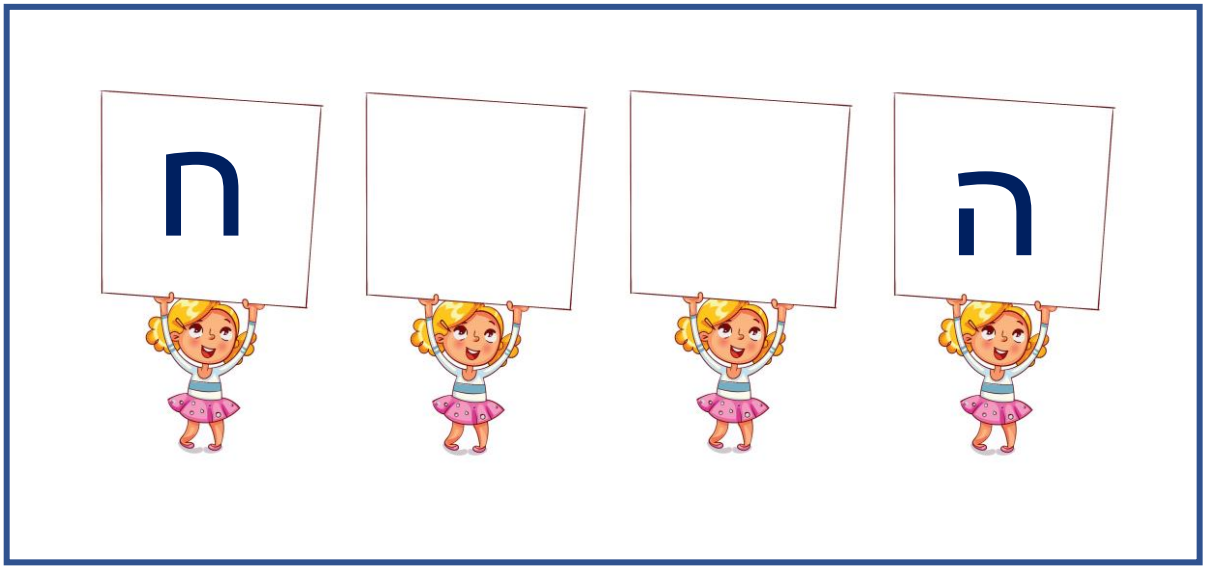

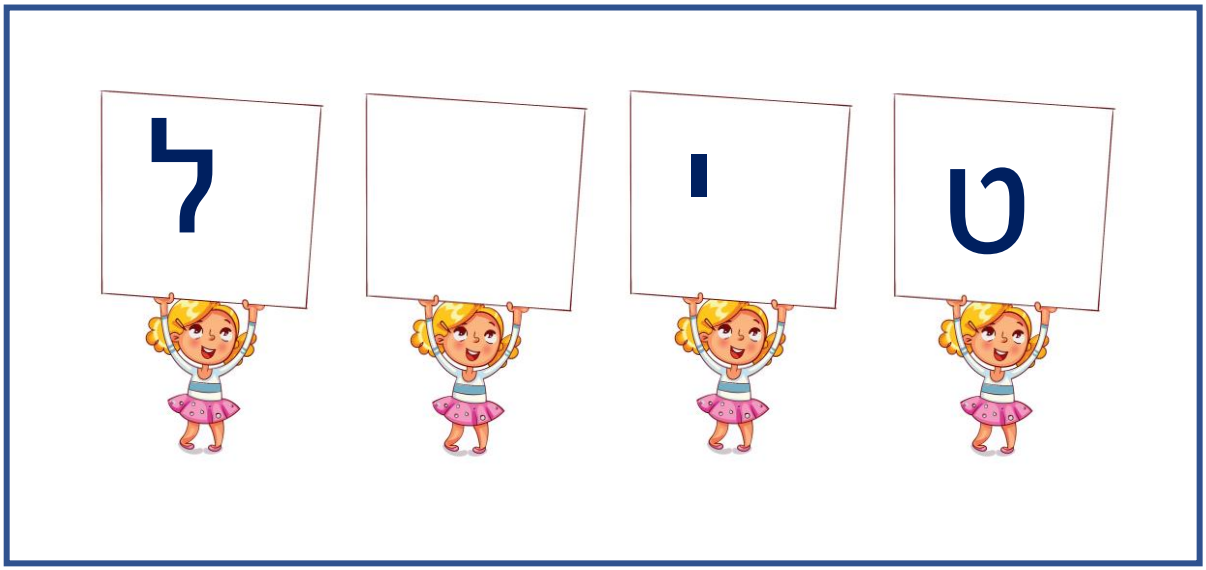

כל הזכויות שמורות לאלי ג'ורנו

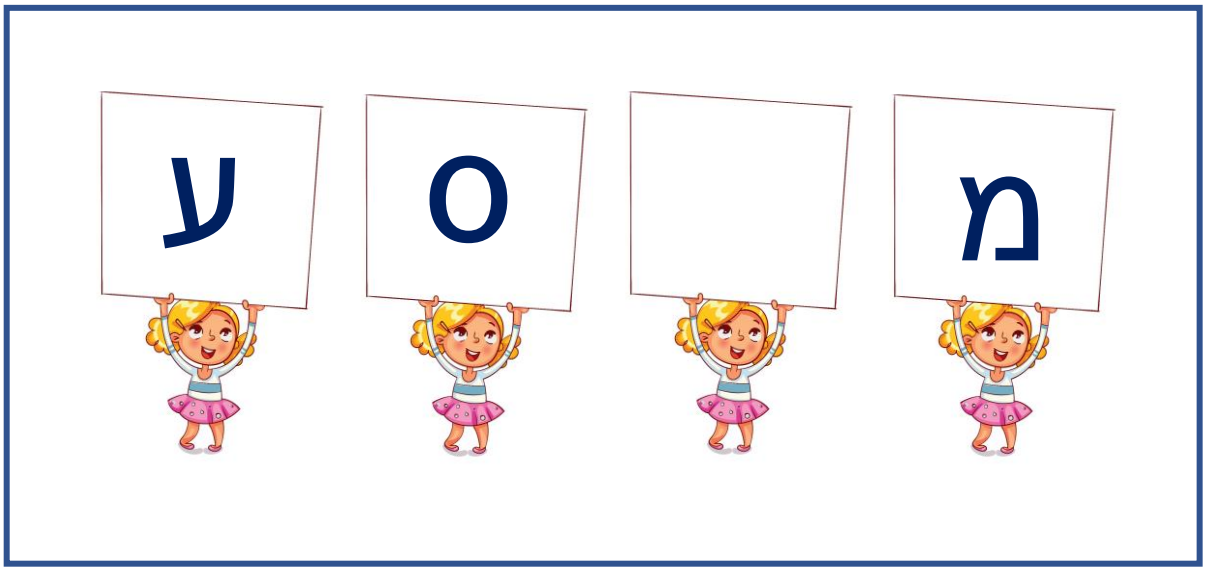

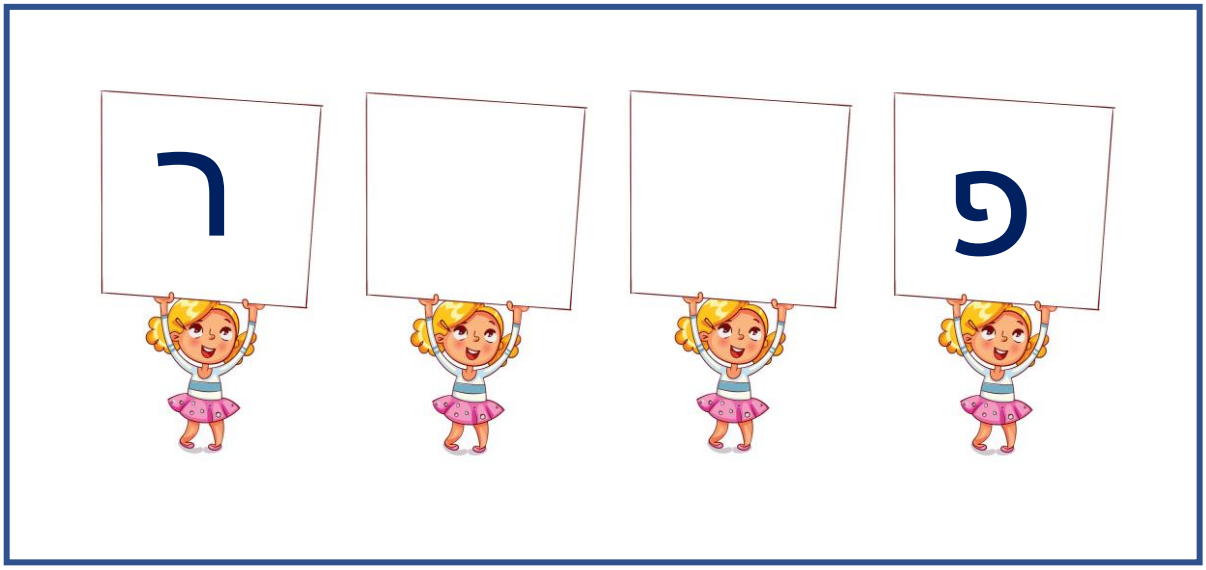

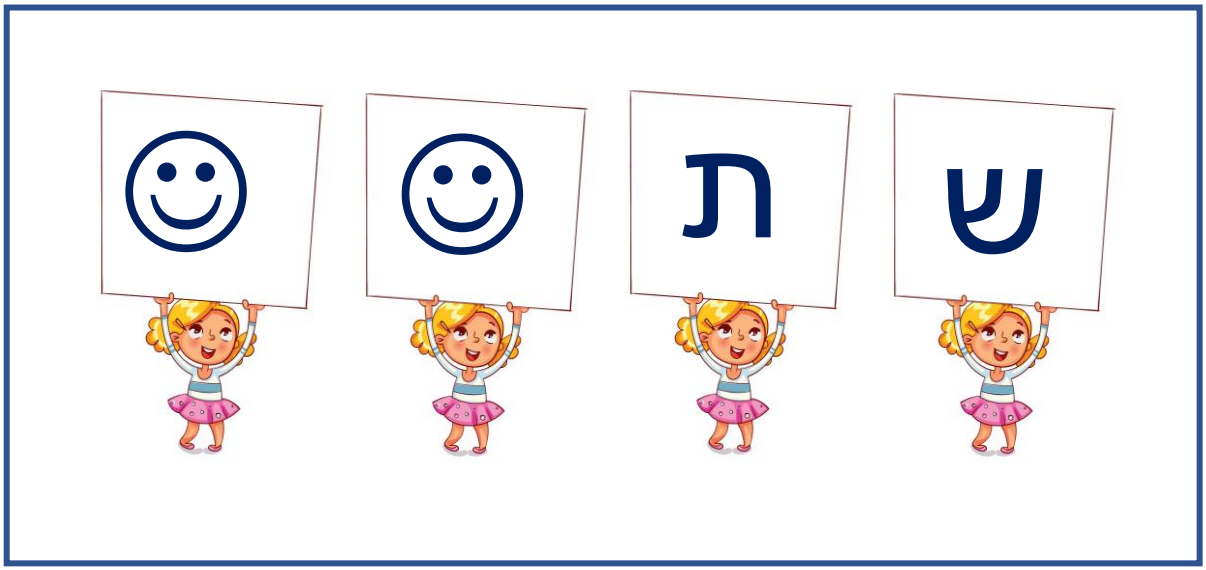

השלימו את האותיות החסרות:

כל הזכויות שמורות לאלי ג'ורנו

השלימו את האותיות החסרות:

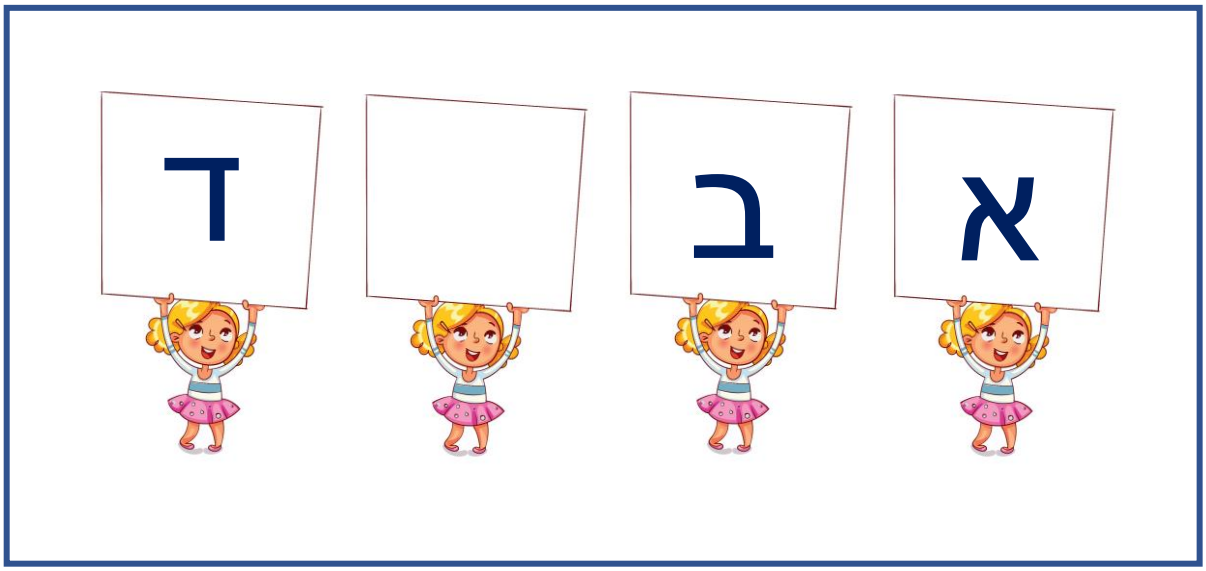

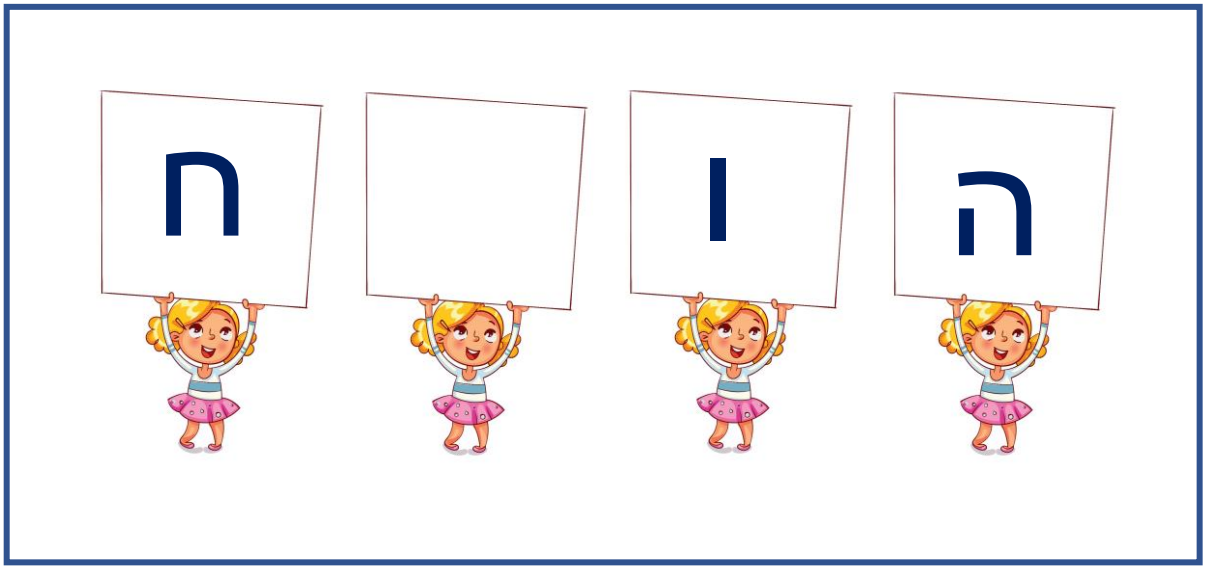

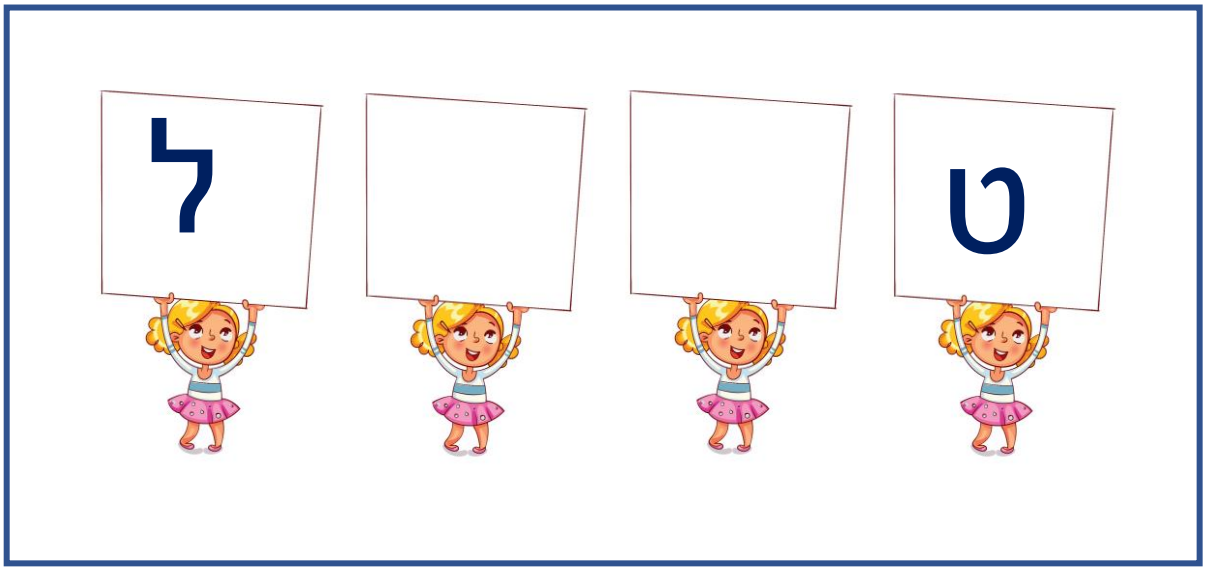

כל הזכויות שמורות לאלי ג'ורנו

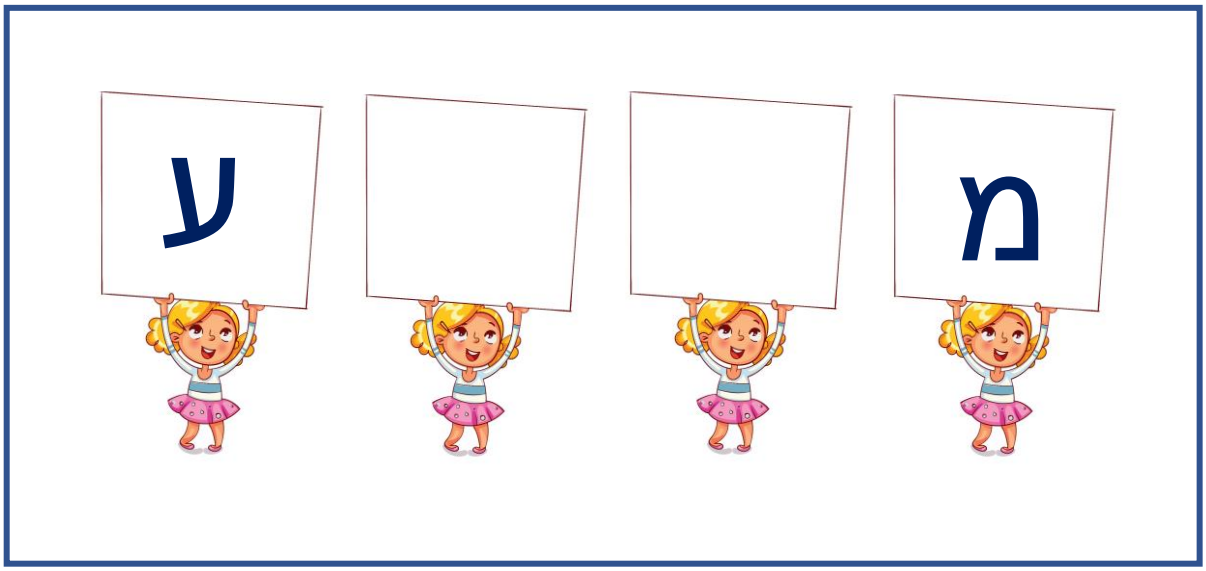

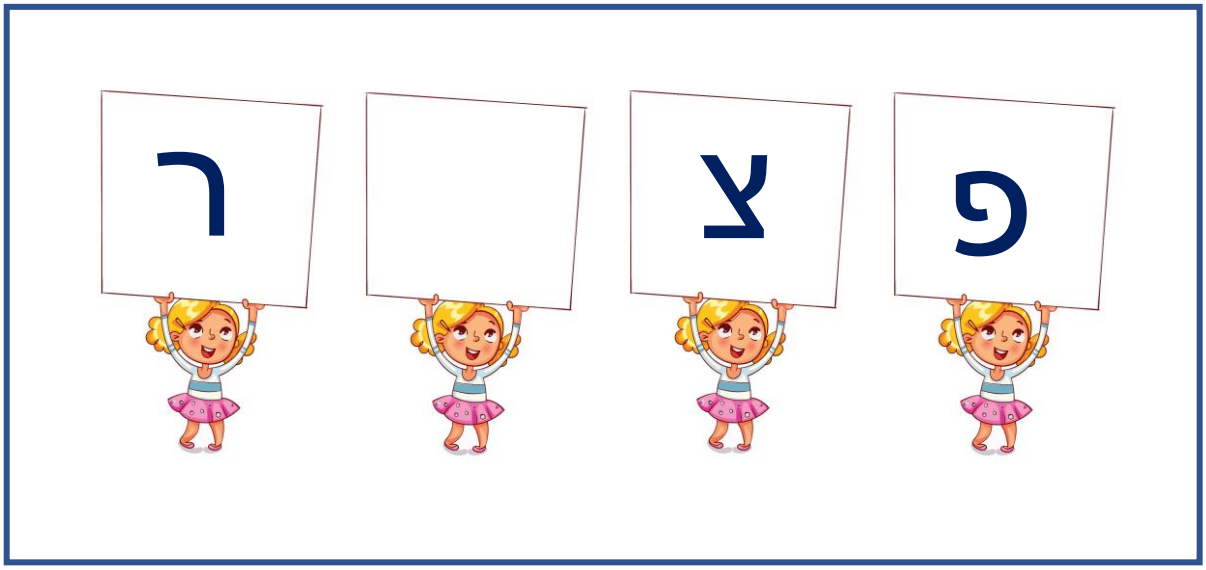

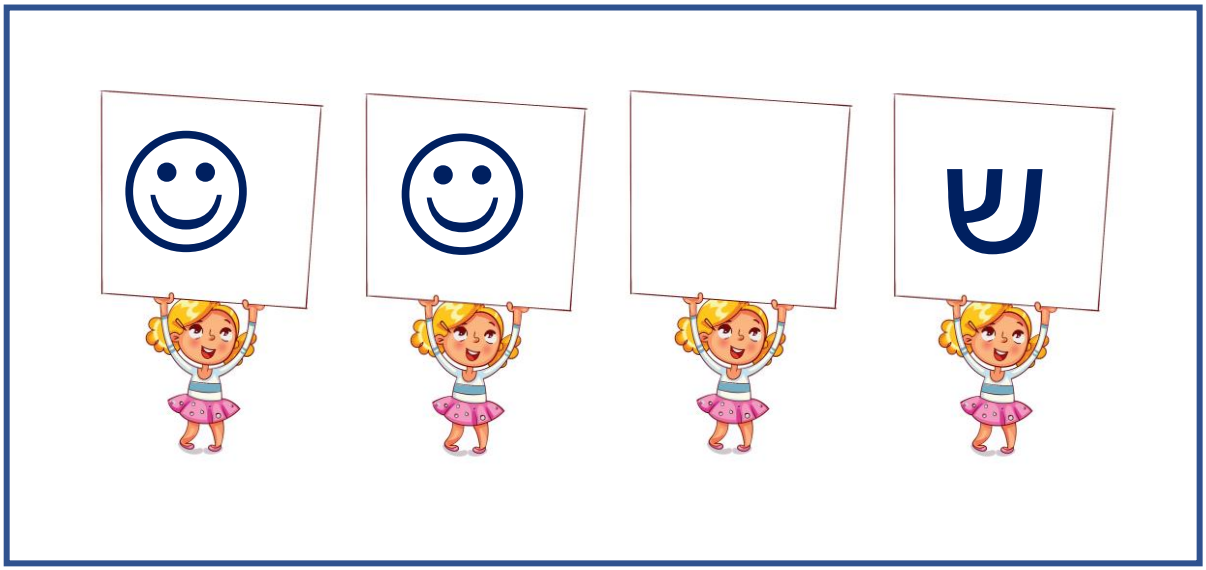

השלימו את האותיות החסרות:

כל הזכויות שמורות לאלי ג'ורנו

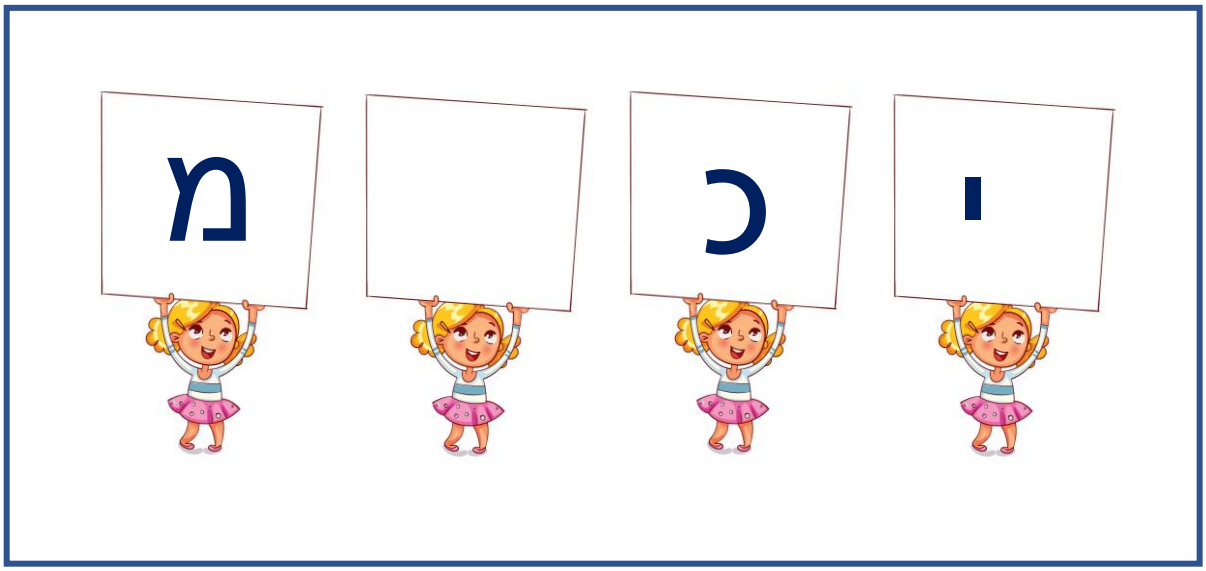

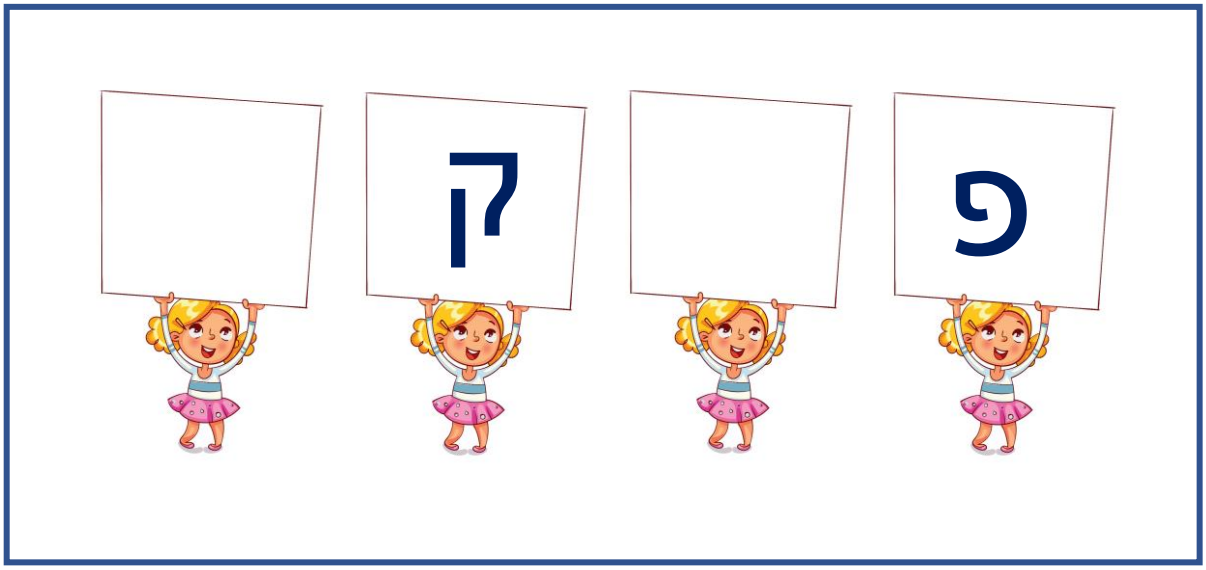

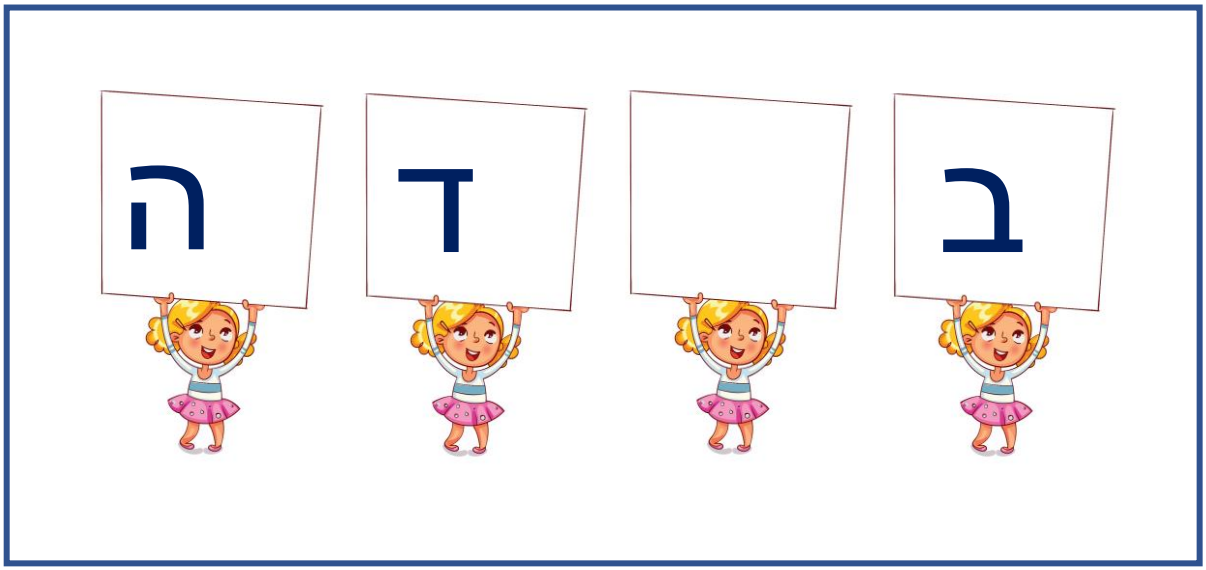

השלימו את האותיות החסרות:

כל הזכויות שמורות לאלי ג'ורנו

השלימו את האותיות החסרות:

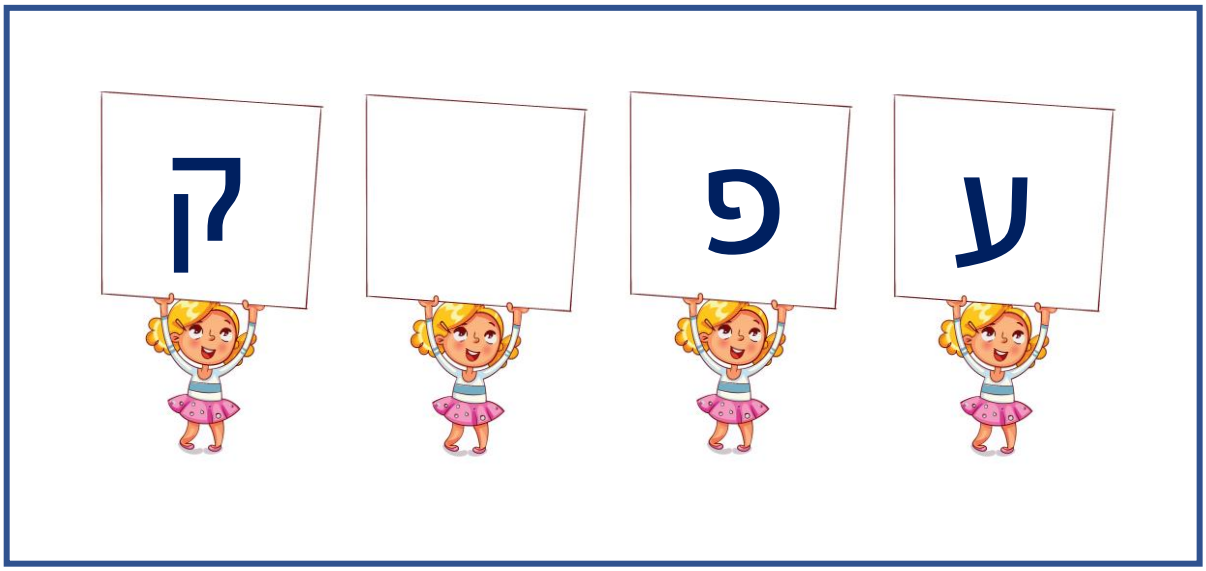

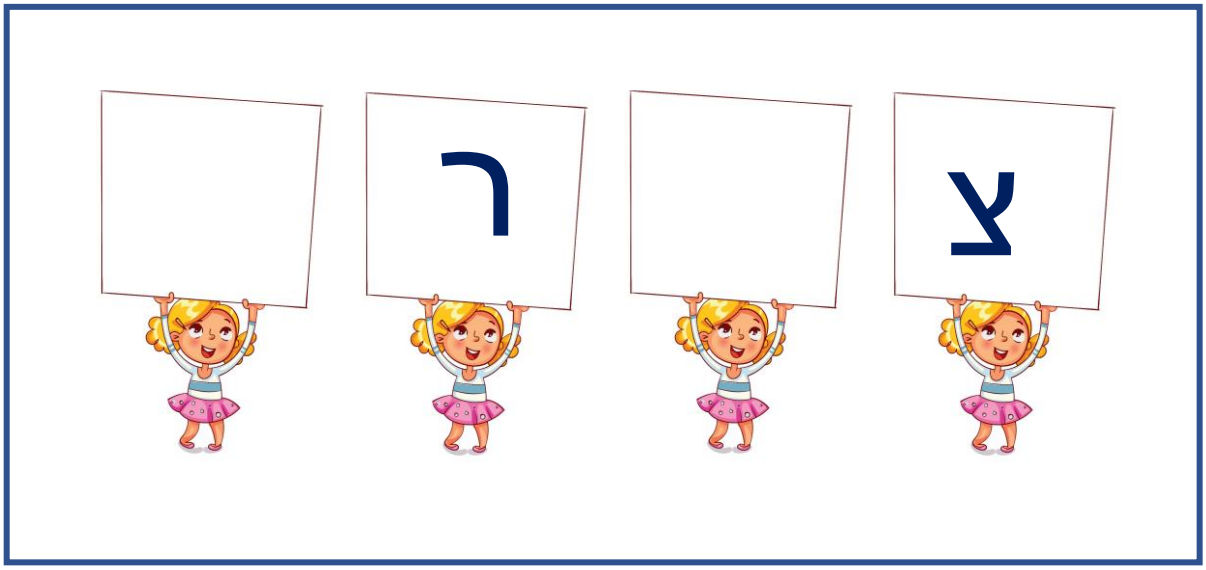

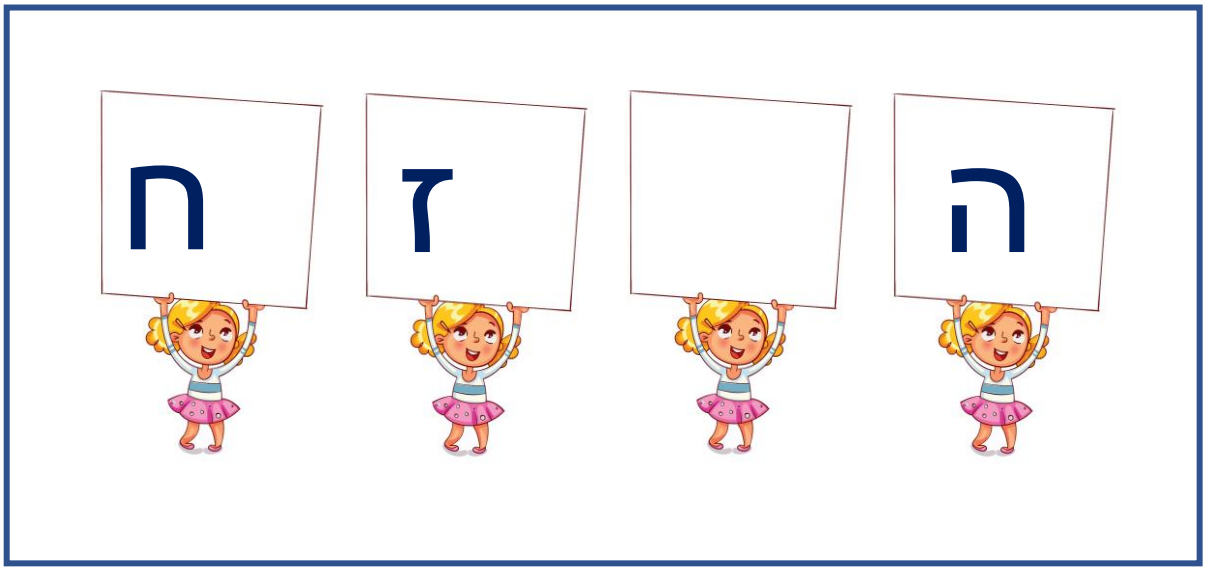

כל הזכויות שמורות לאלי ג'ורנו

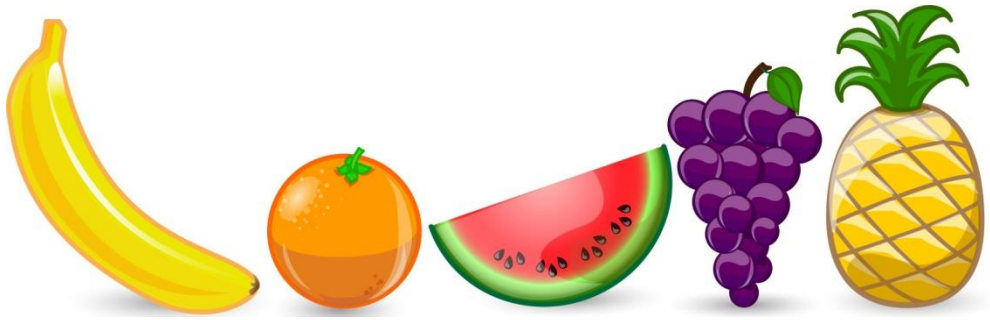

כֻּלָּם שַׁיָּכִים לִקְבוּצַת _____

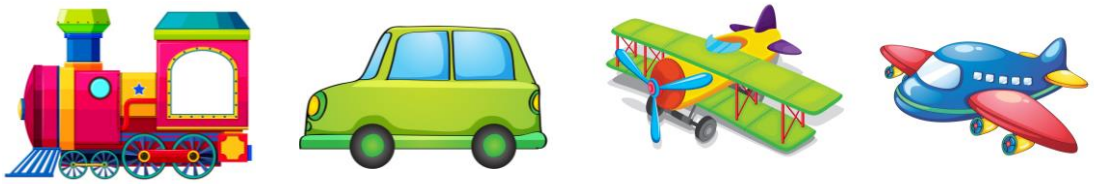

כֻּלָּם שַׁיָּכִים לִקְבוּצַת _____

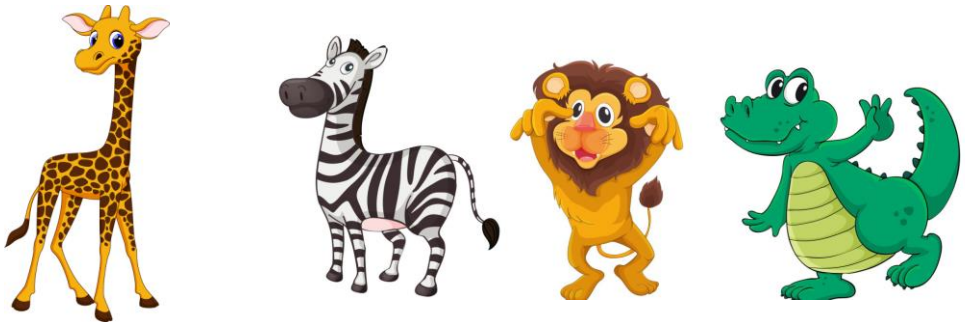

כֻּלָּם שַׁיָּכִים לִקְבוּצַת _____

כל הזכויות שמורות לאלי ג'ורנו

צִבְעוּ אֶת הַמִּסְפָּרִים

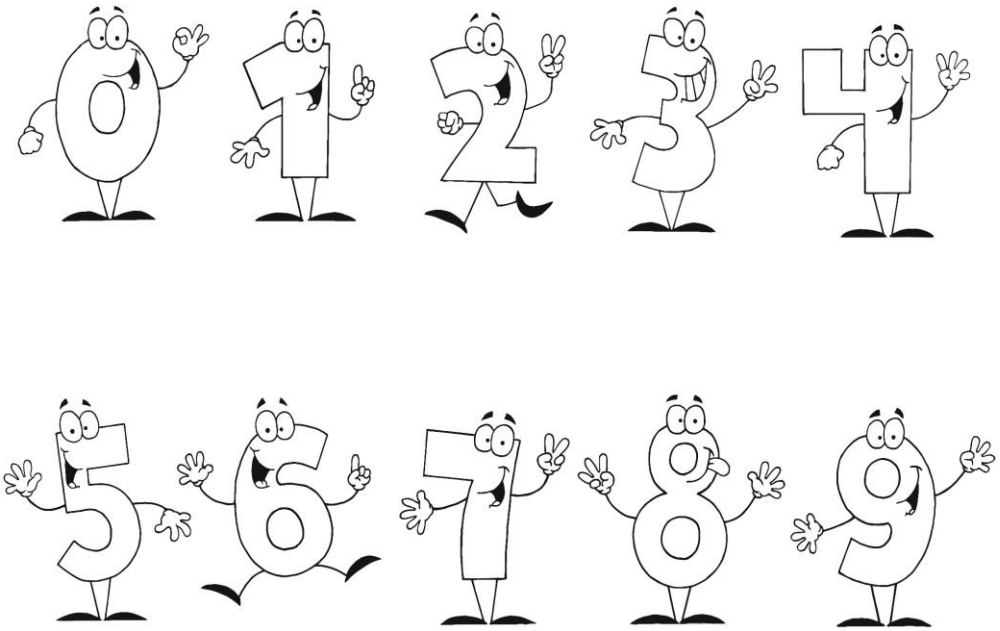

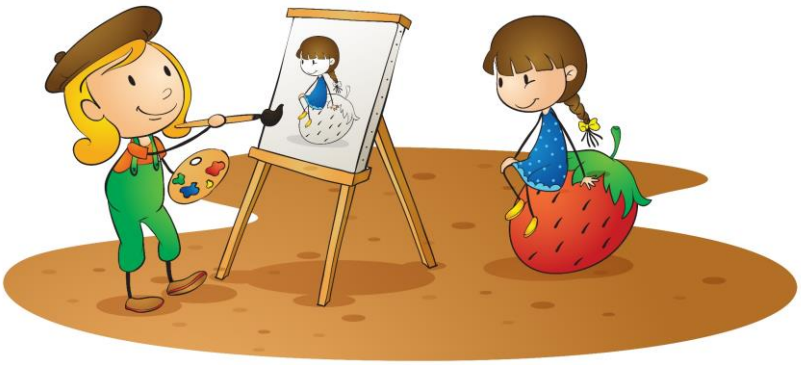

כל הזכויות שמורות למלי ג'ורנו

אֵיפֹה יֵשׁ יוֹתֵר?

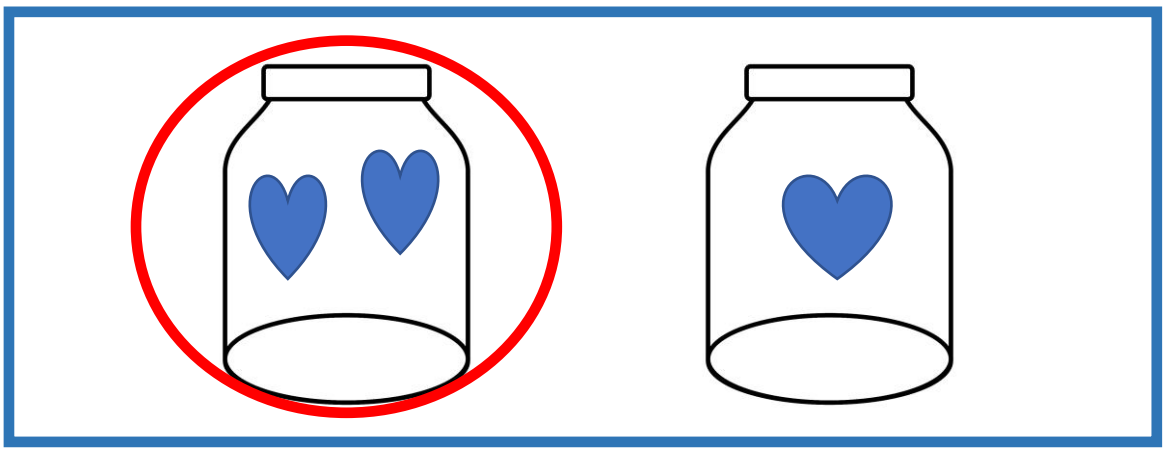

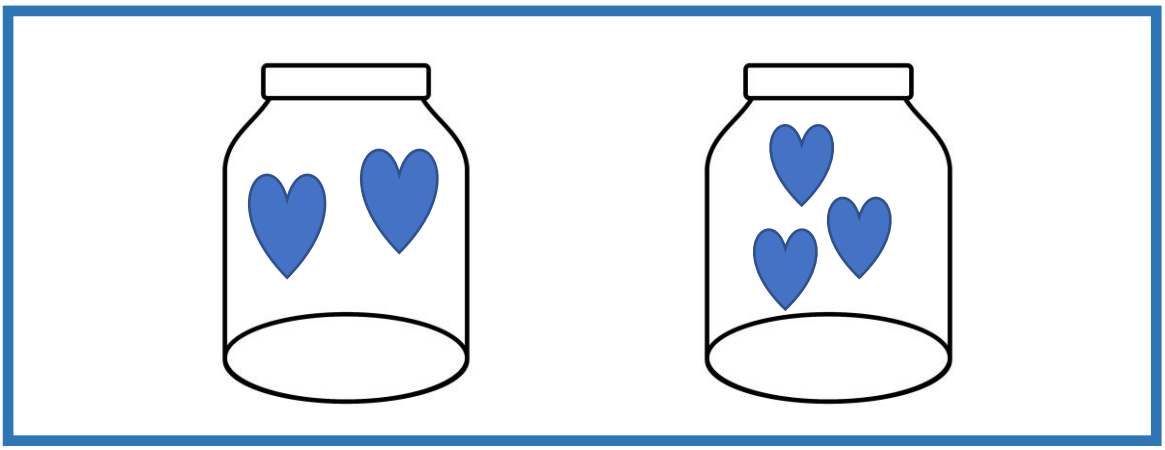

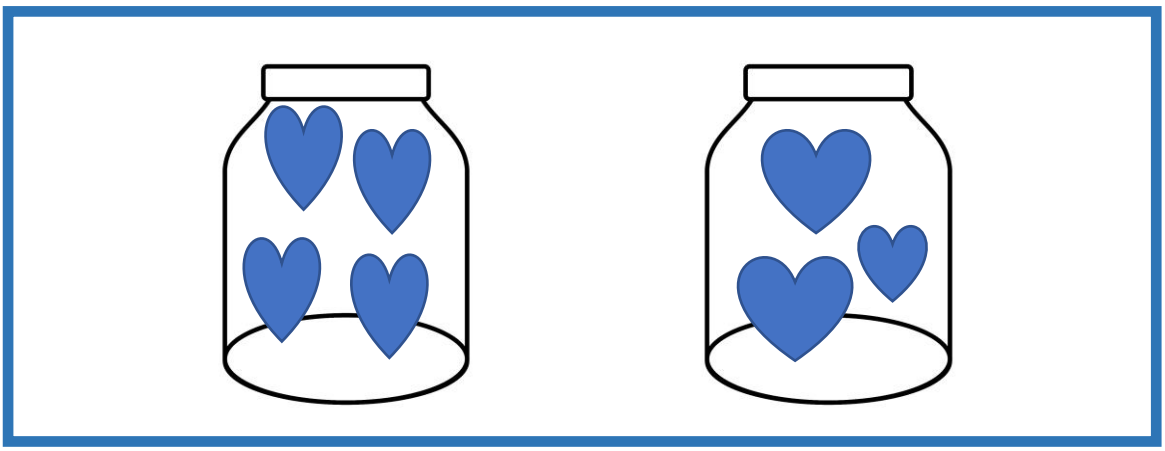

כל הזכויות שמורות לאלי ג'ורנו

אֵיפֹה יֵשׁ יוֹתֵר?

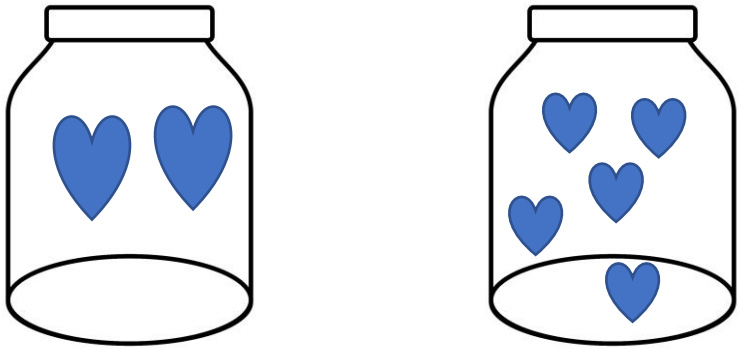

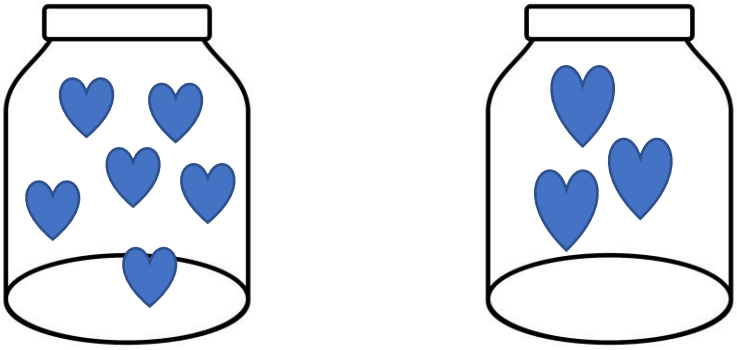

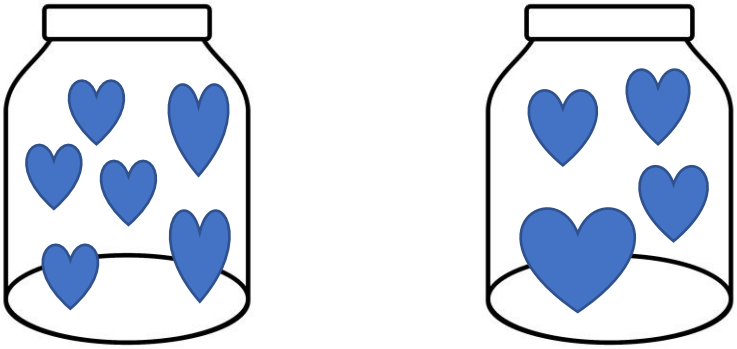

כל הזכויות שמורות לאלי ג'ורנו

הַתְאָמַת כַּמּוּת לַמִּסְפָּר

4	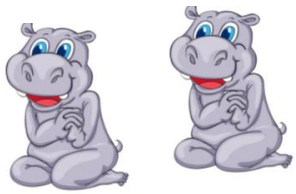
3	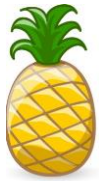
2	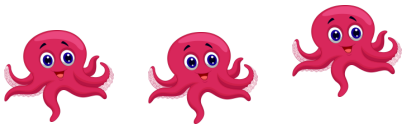
1	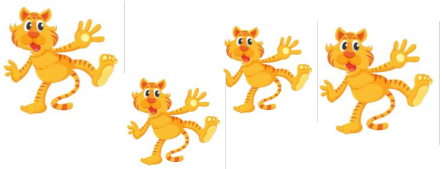
5	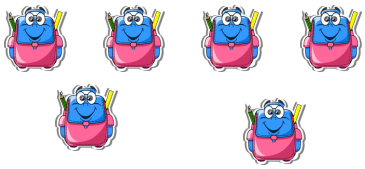
6	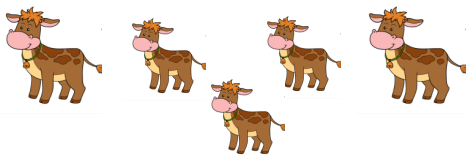

כל הזכויות שמורות לאלי ג'ורנו

הַתְאָמַת כַּמּוּת לַמִּסְפָּר

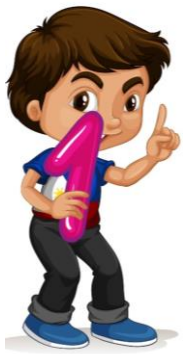

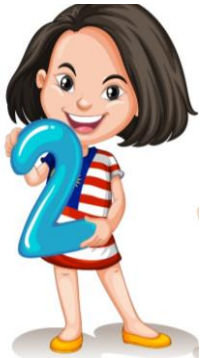

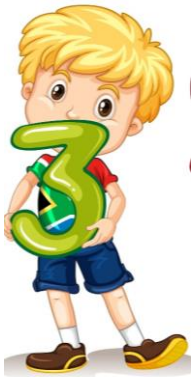

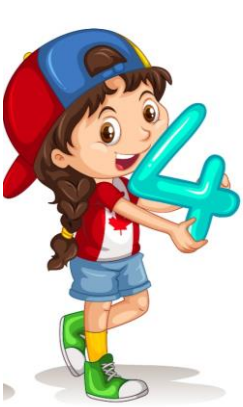

ציירו פריטים בהתאם למספר.

כל הזכויות שמורות לאלי ז'ורנו

הַתְאָמַת כַּמּוּת לַמִּסְפָּר

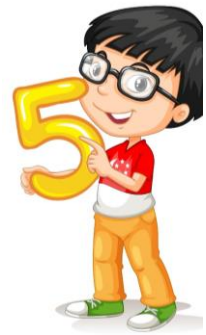

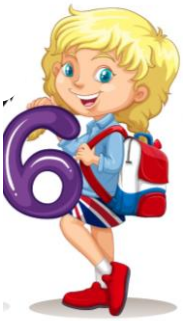

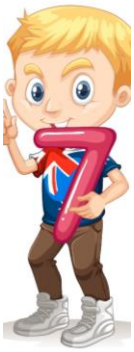

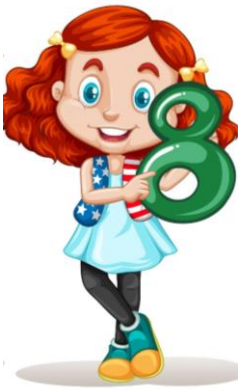

ציירו פריטים בהתאם למספר.

כל הזכויות שמורות לאלי ז'ורנו

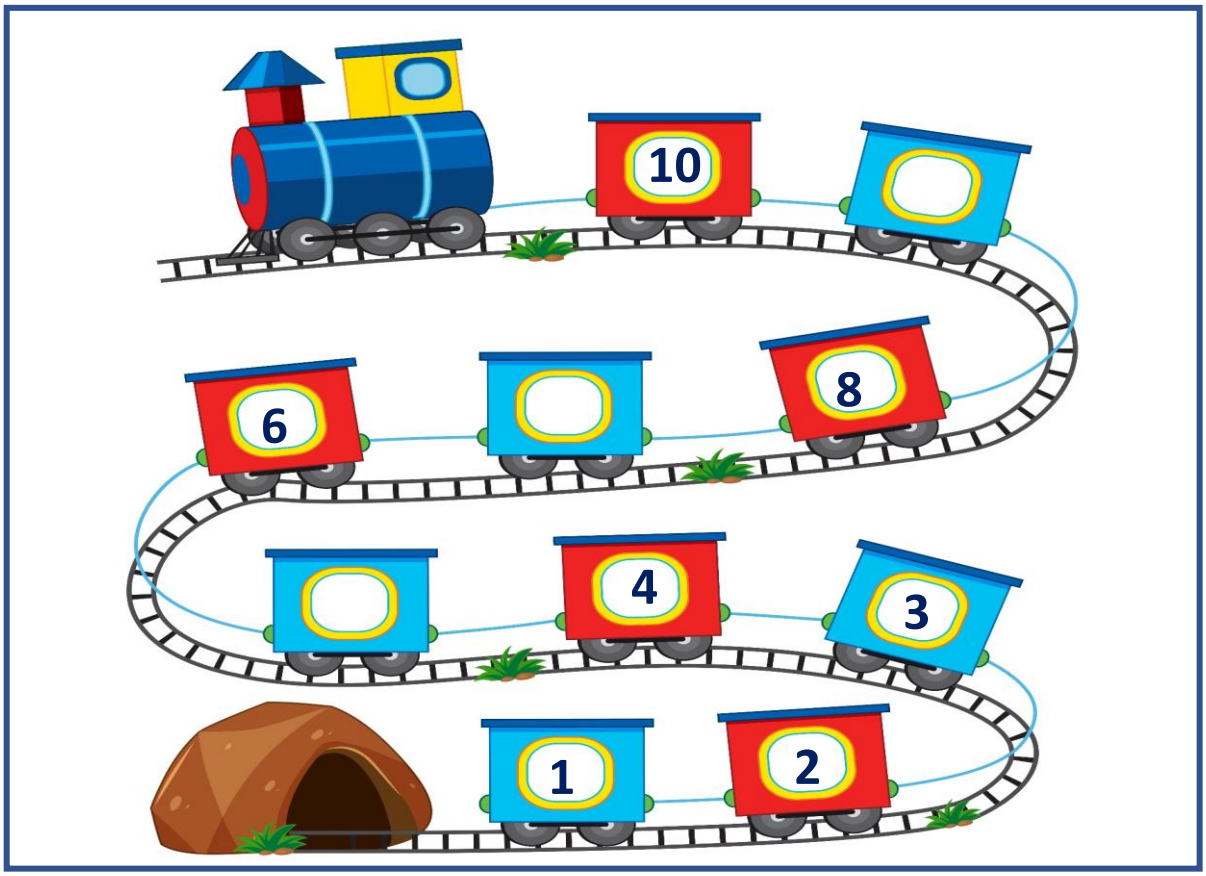

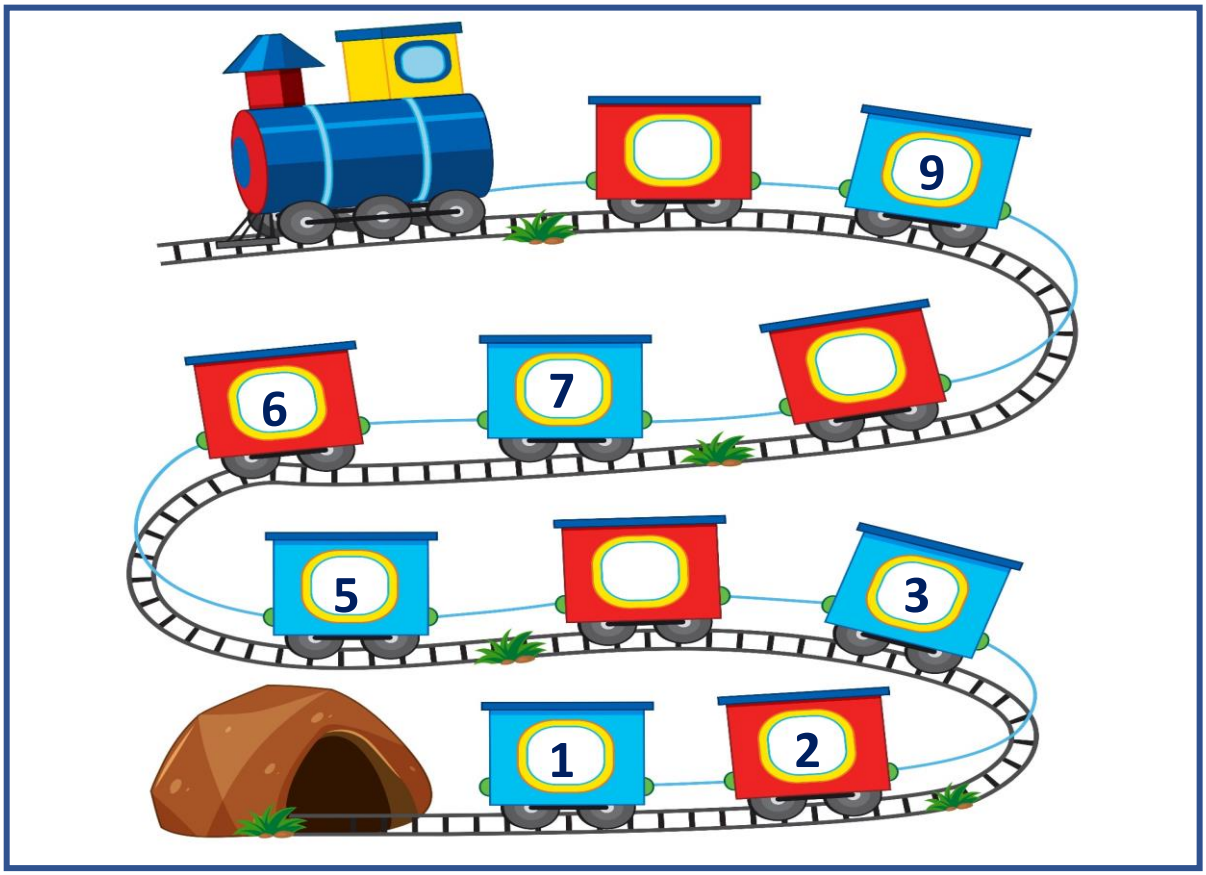

השלימו את המספרים החסרים:

כל הזכויות שמורות לאלי ג'ורנו

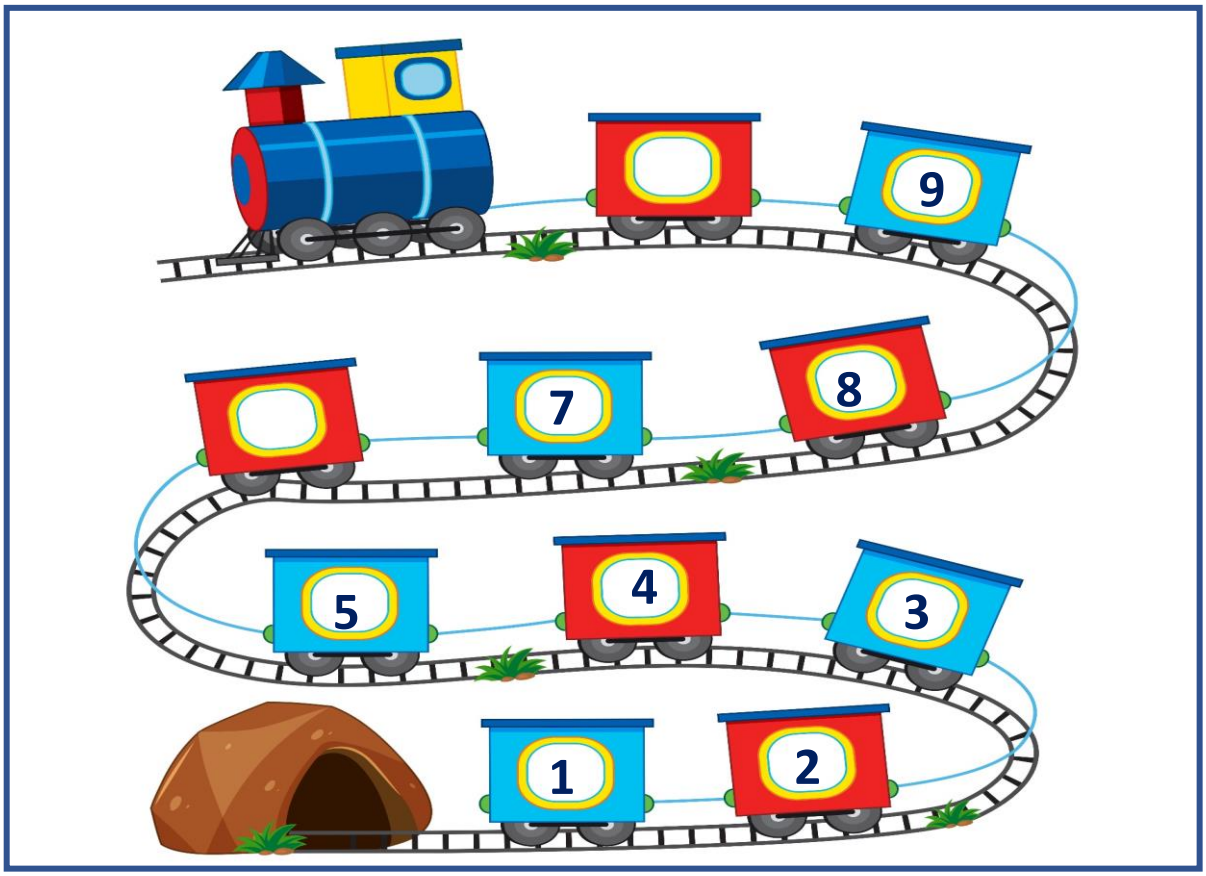

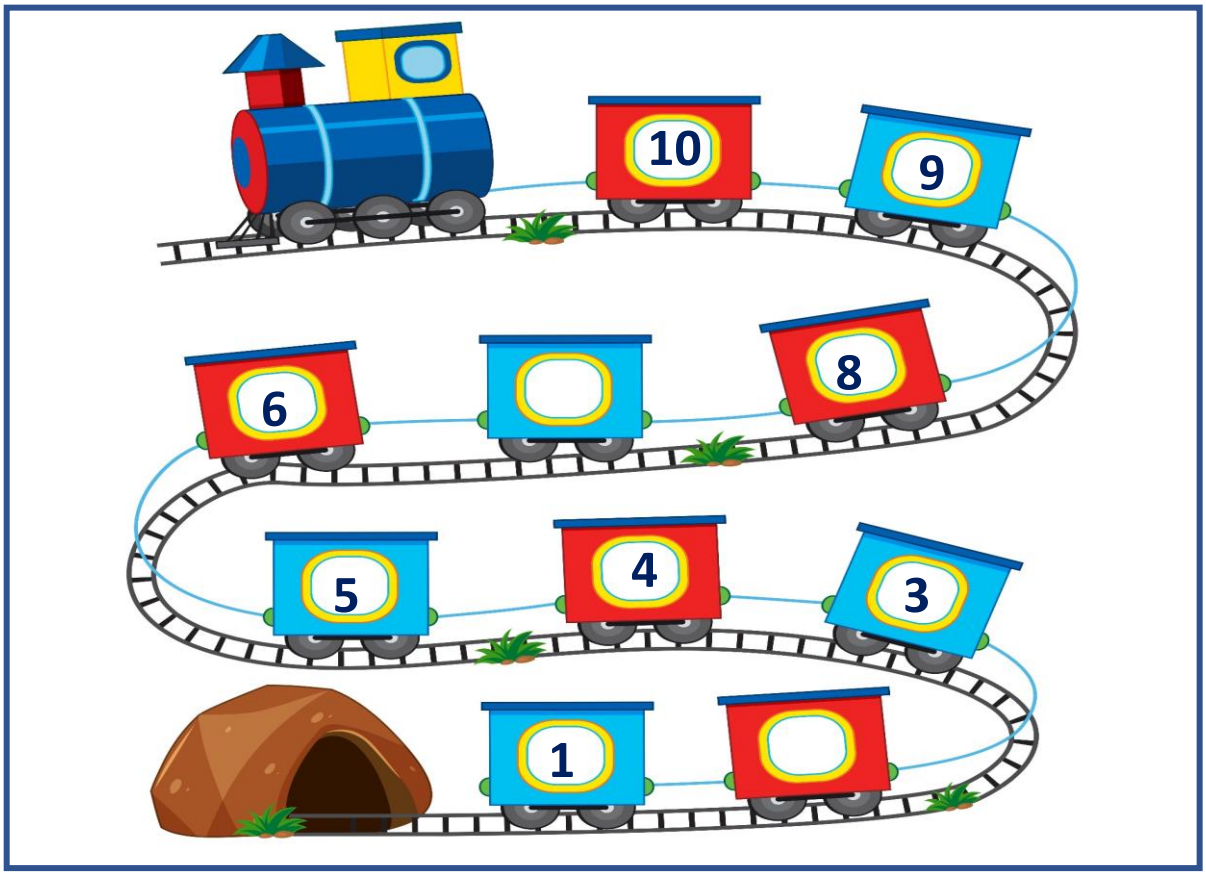

השלימו את המספרים החסרים:

כל הזכויות שמורות לאלי ג'ורנו

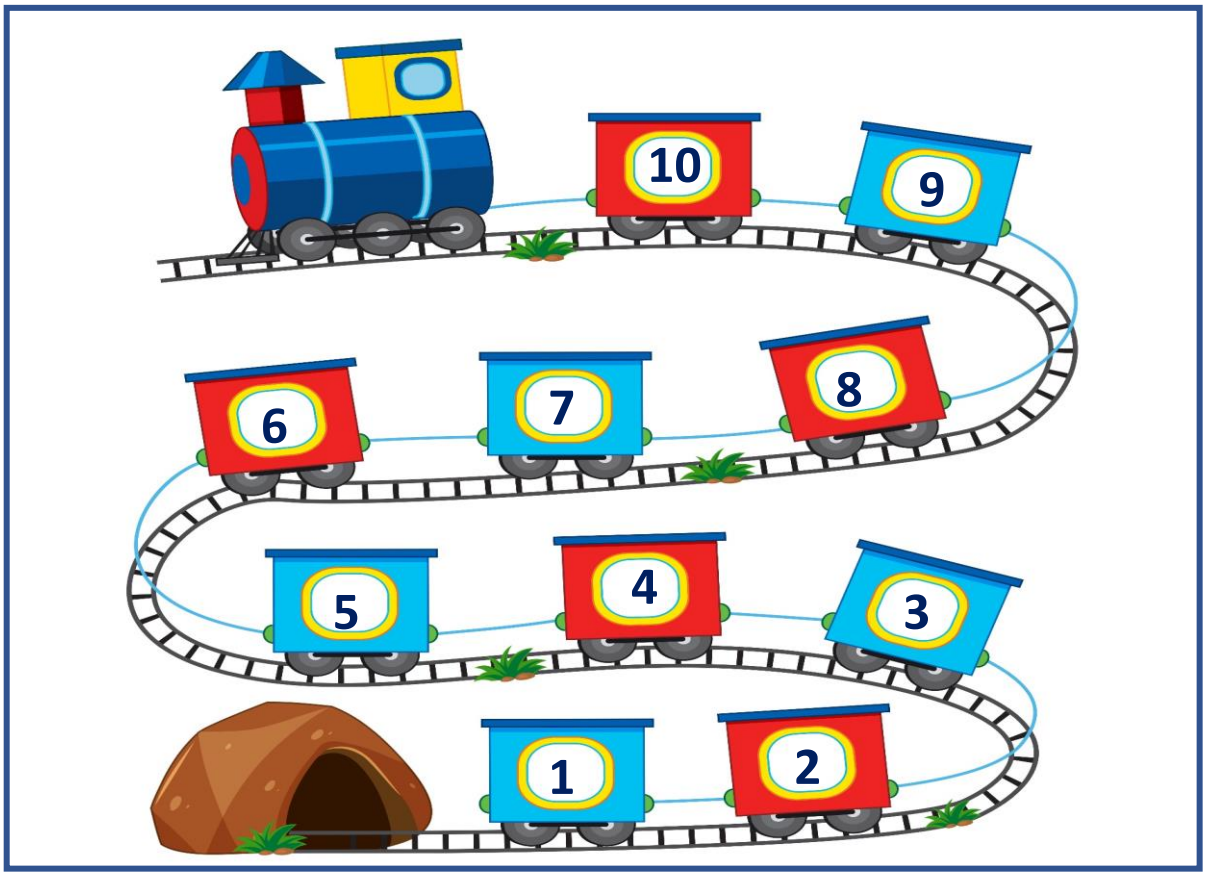

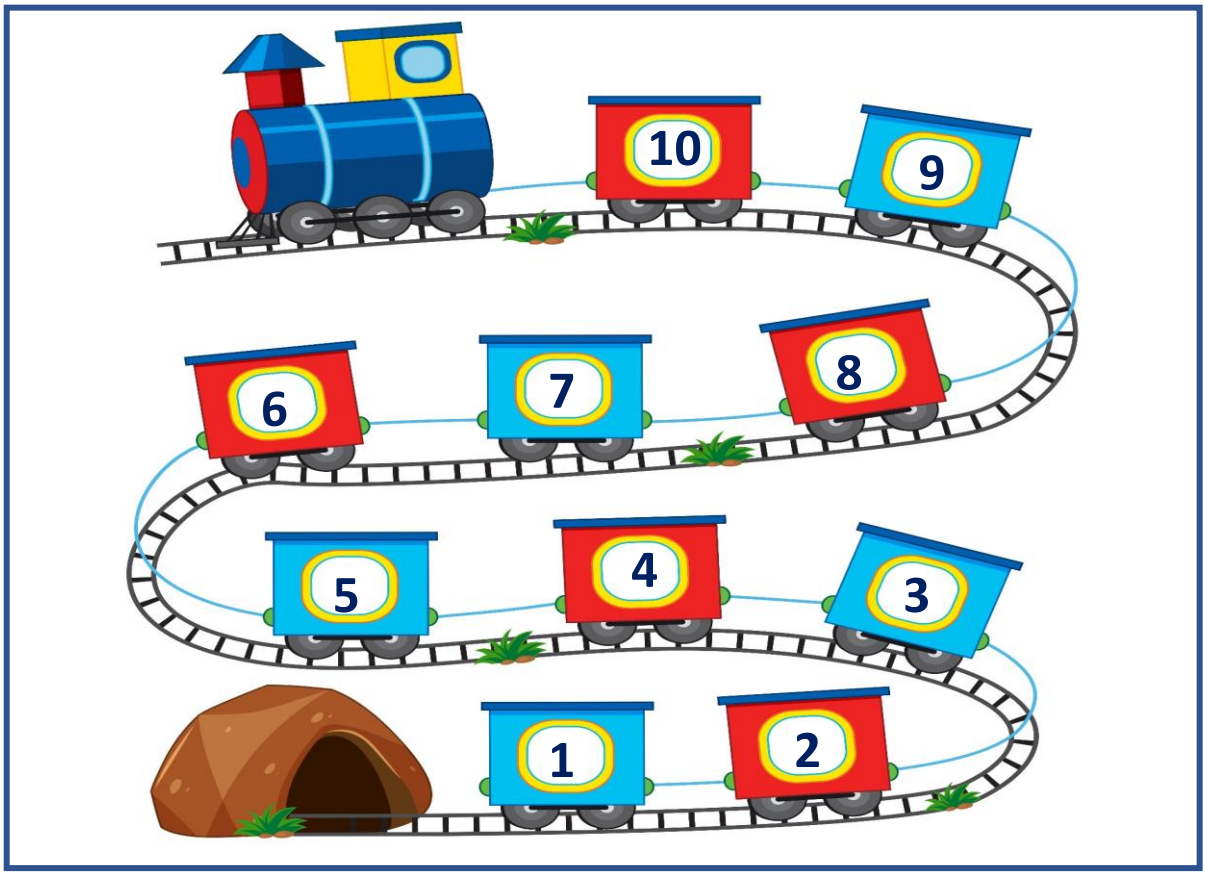

השלימו את המספרים החסרים:

כל הזכויות שמורות לאלי ג'ורנו

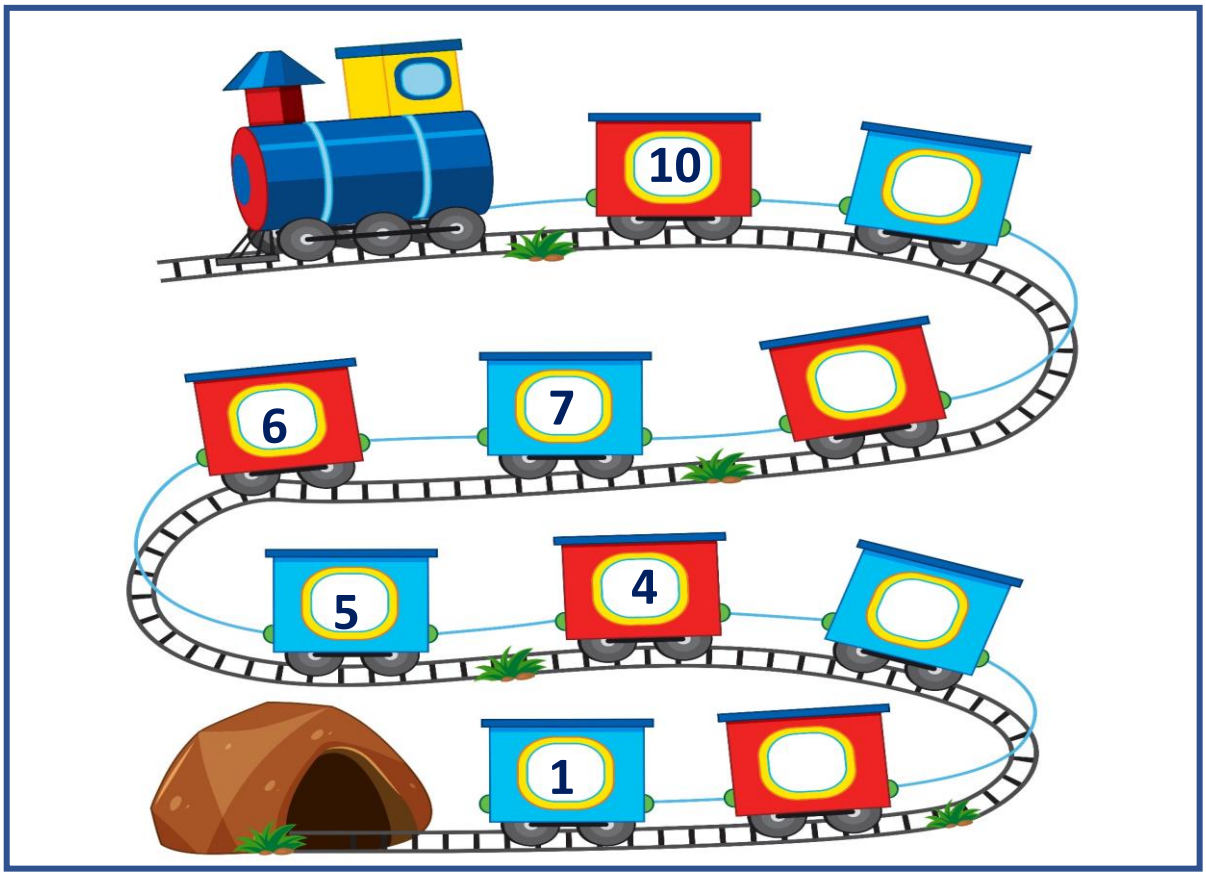

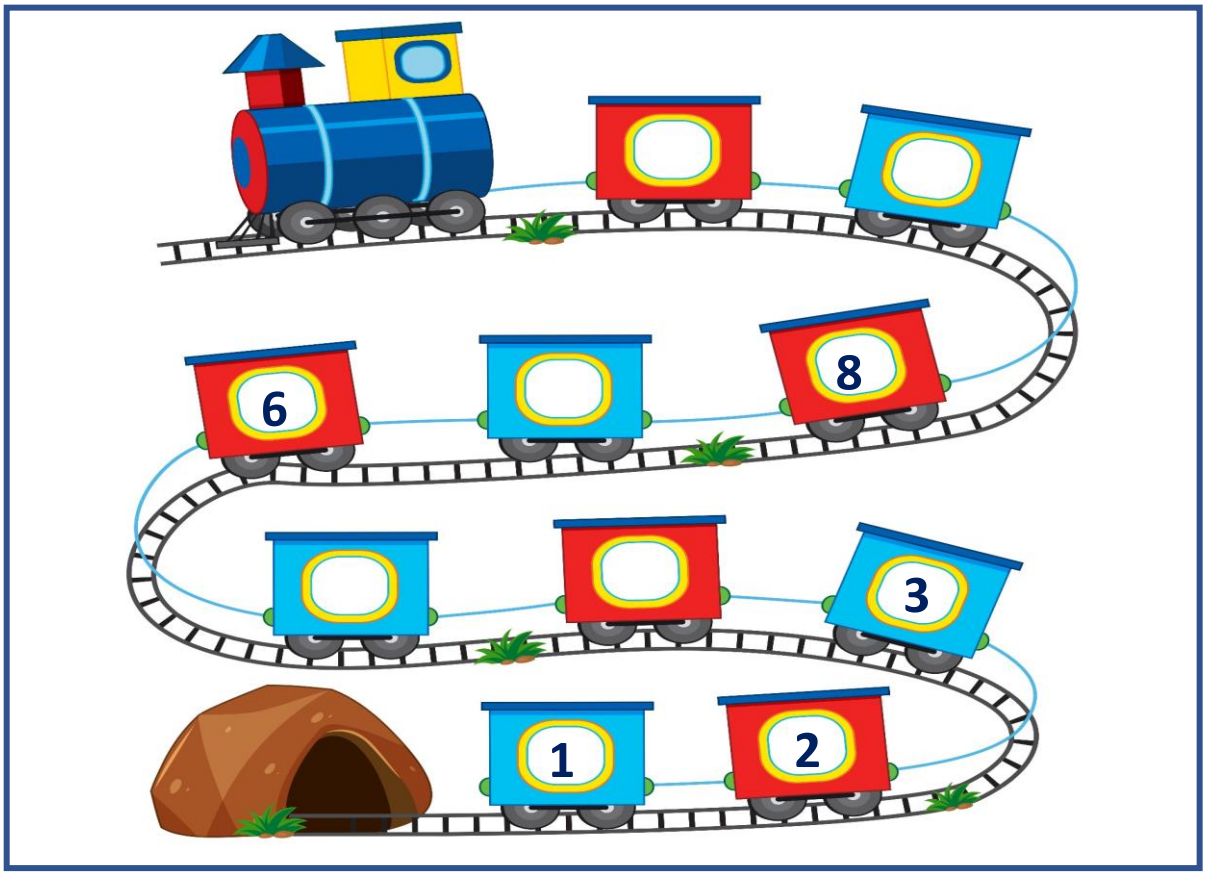

השלימו את המספרים החסרים:

כל הזכויות שמורות לאלי ג'ורנו

הַתְאָמַת כַּמּוּת לַמִּסְפָּר

הקיפו את התמונה המתאימה למספר.

1

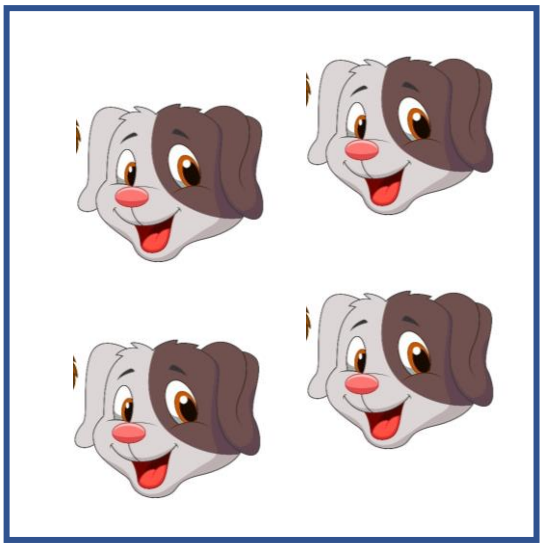

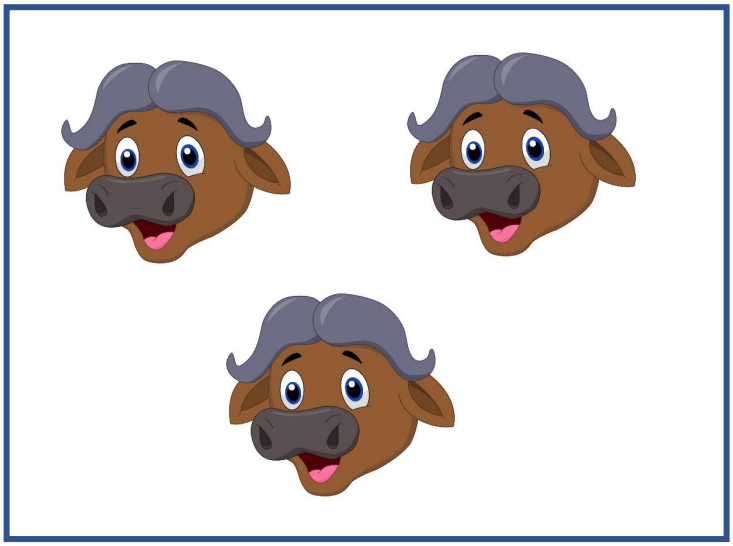

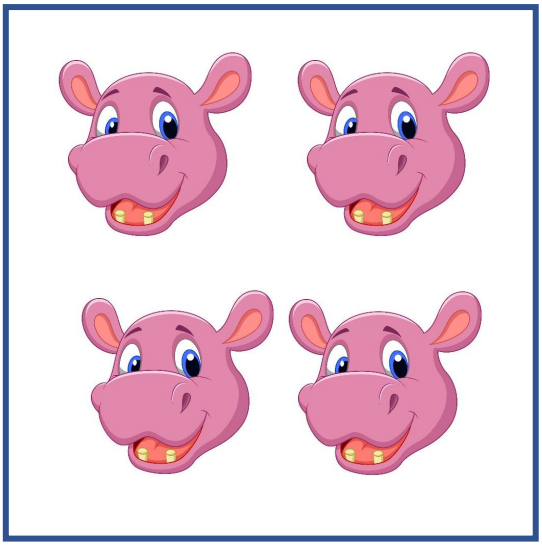

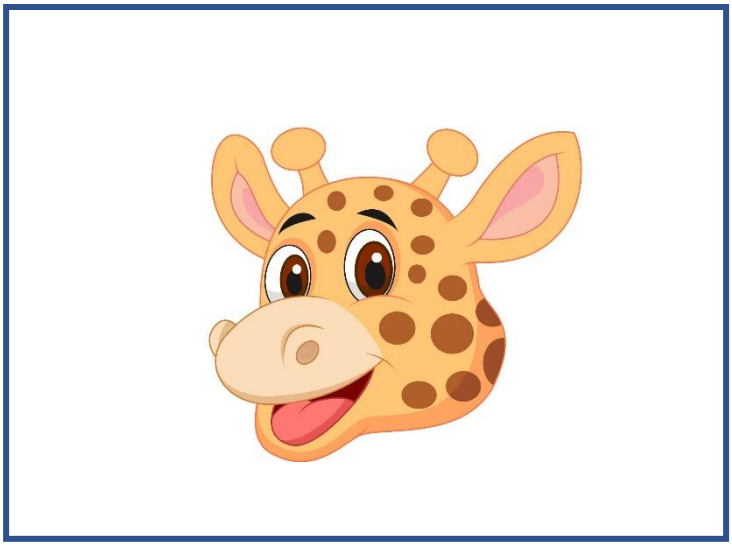

כל הזכויות שמורות לאלי ג'ורנו

הַתְאָמַת כַּמּוּת לַמִּסְפָּר

הקיפו את התמונה המתאימה למספר.

2

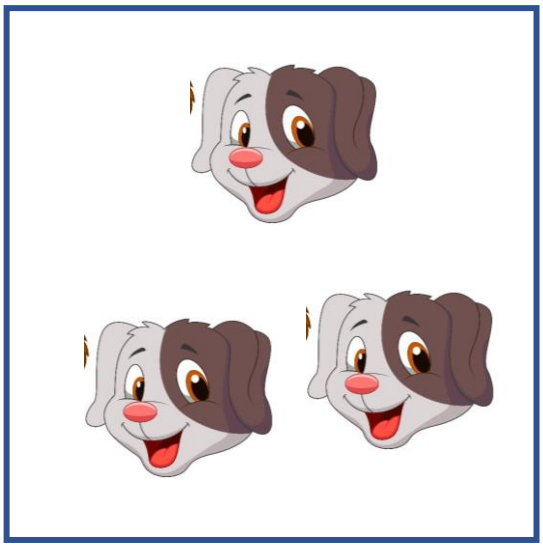

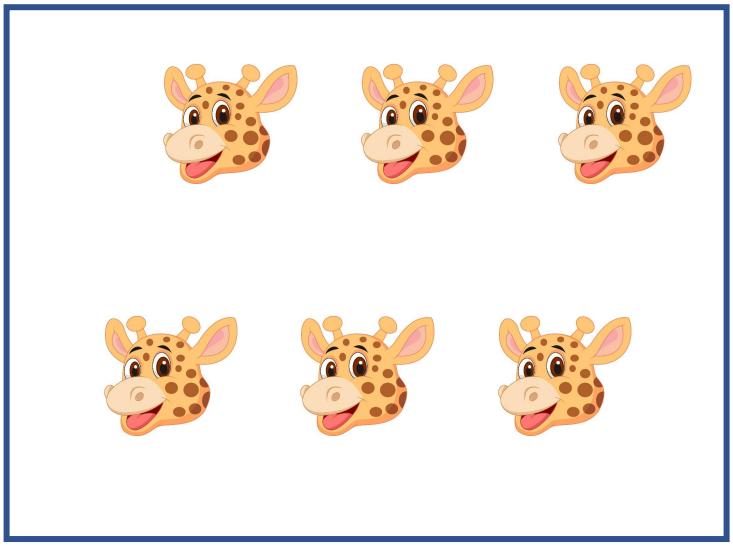

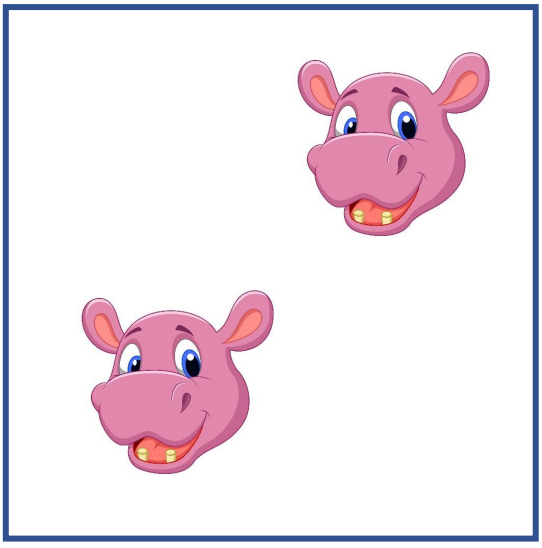

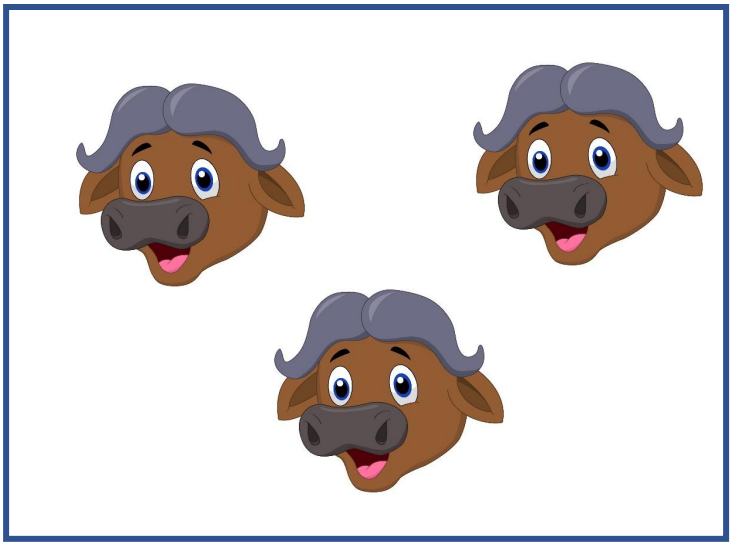

כל הזכויות שמורות לאלי ג'ורנו

הַתְאָמַת כַּמּוּת לַמִּסְפָּר

הקיפו את התמונה המתאימה למספר.

3

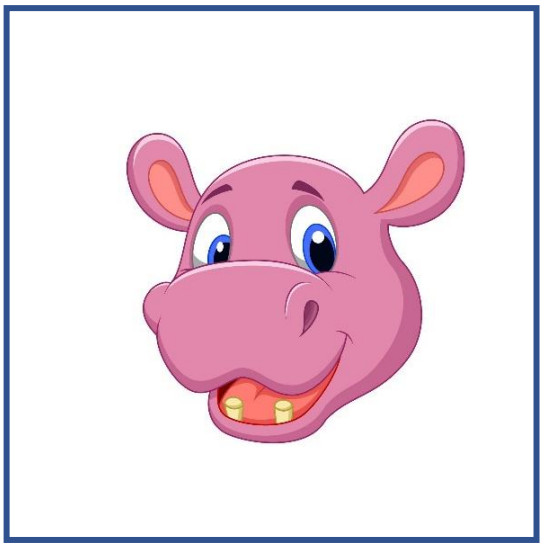

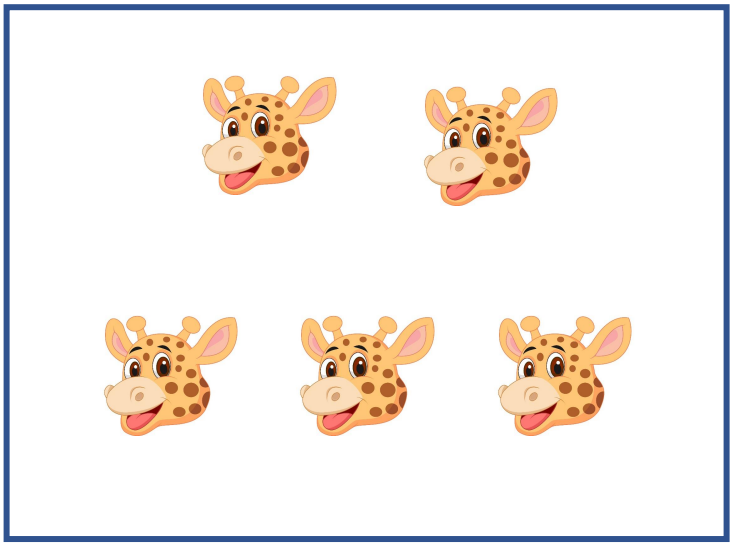

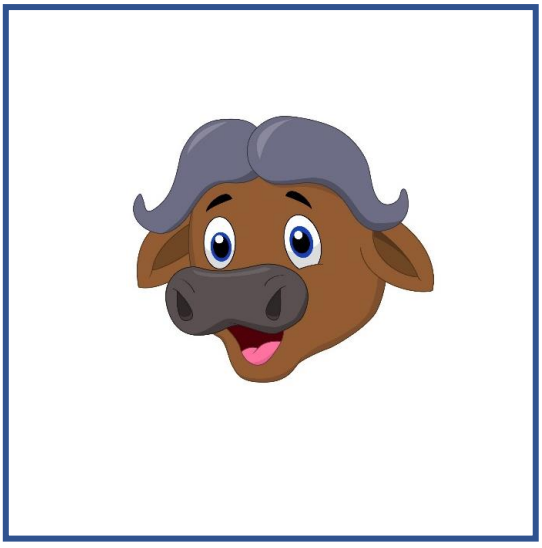

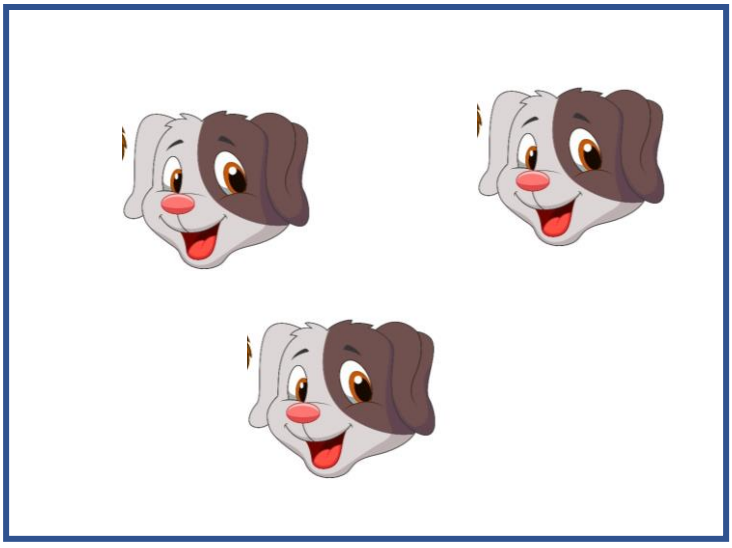

כל הזכויות שמורות לאלי ג'ורנו

הַתְאָמַת כַּמּוּת לַמִּסְפָּר

הקיפו את התמונה המתאימה למספר.

4

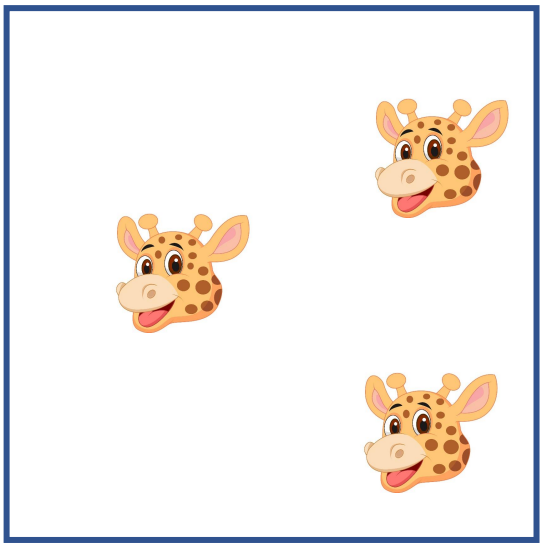

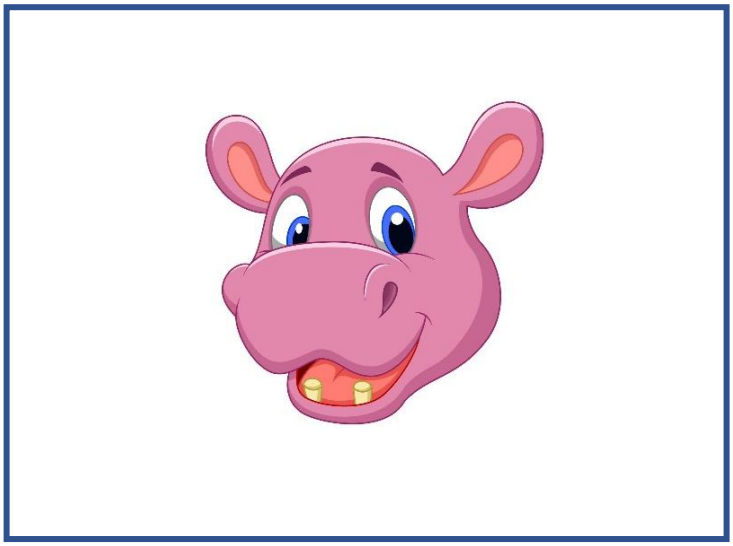

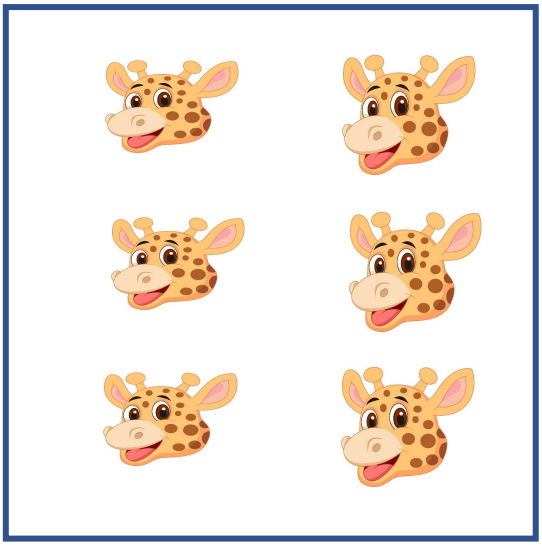

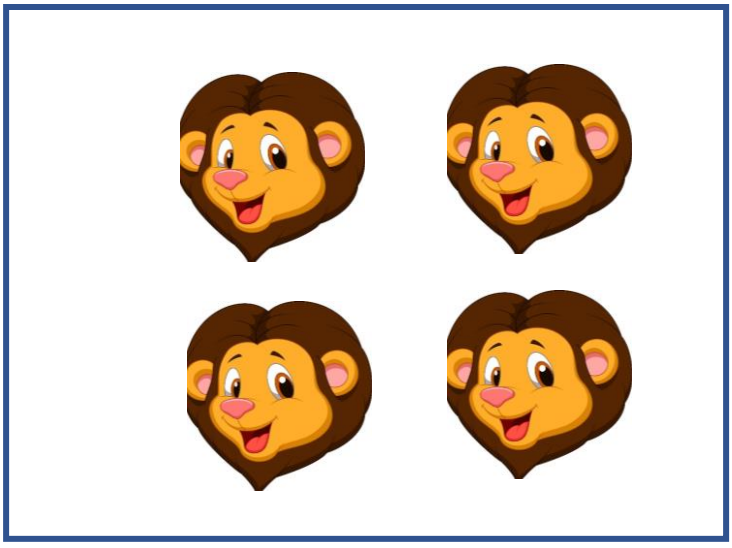

כל הזכויות שמורות לאלי ג'ורנו

הַתְאָמַת כַּמּוּת לַמִּסְפָּר

הקיפו את התמונה המתאימה למספר.

5

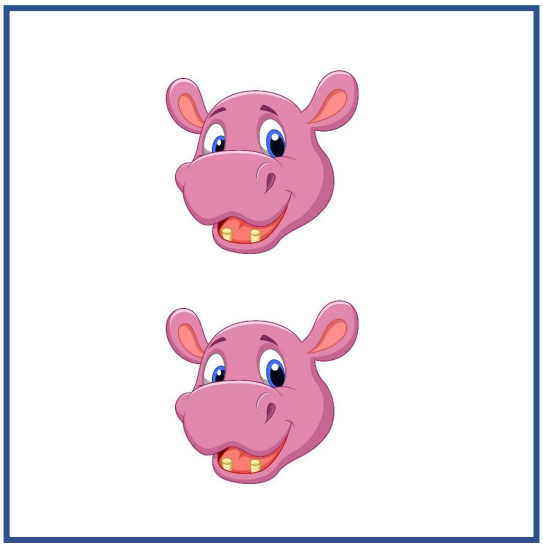

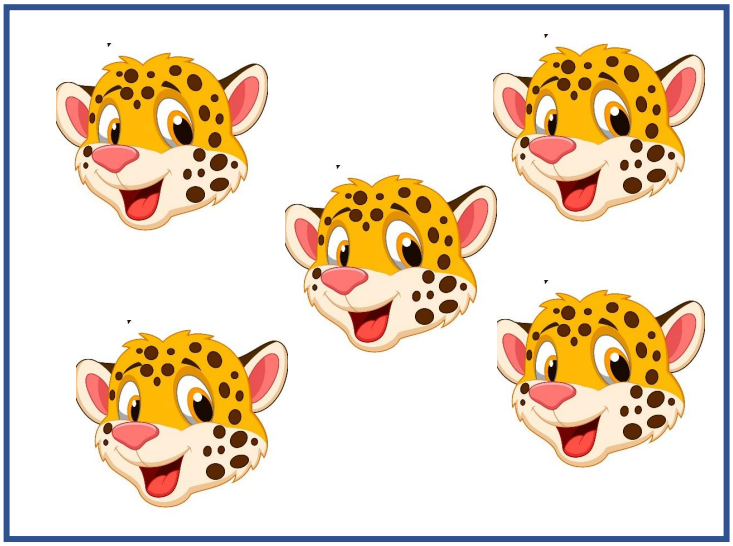

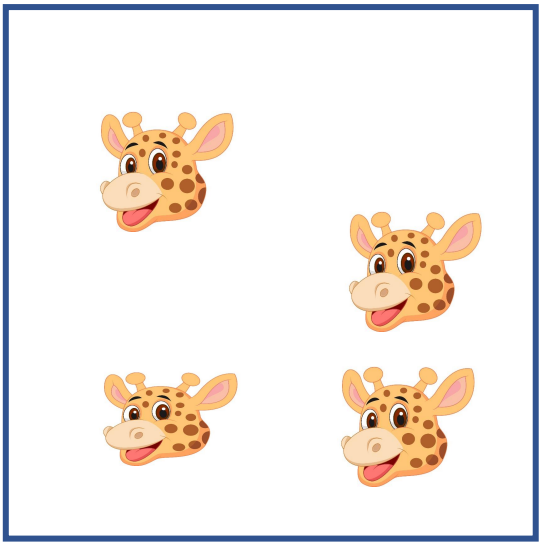

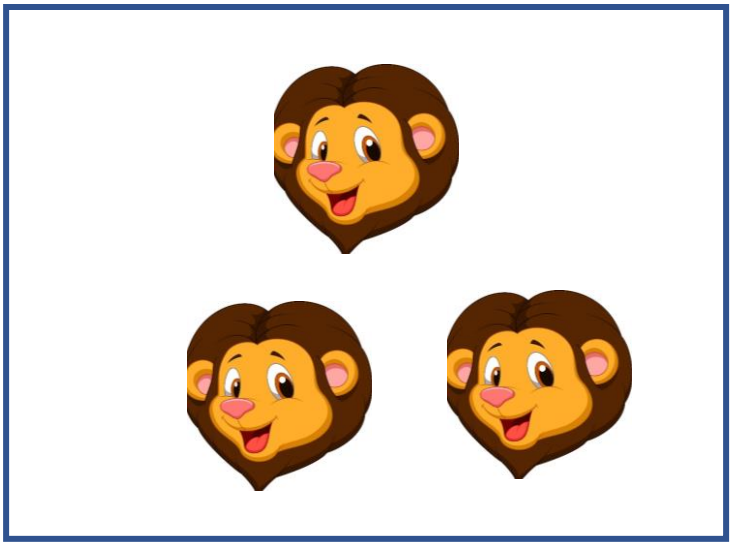

כל הזכויות שמורות לאלי ג'ורנו

הַתְאָמַת כַּמּוּת לַמִּסְפָּר

הקיפו את התמונה המתאימה למספר.

6

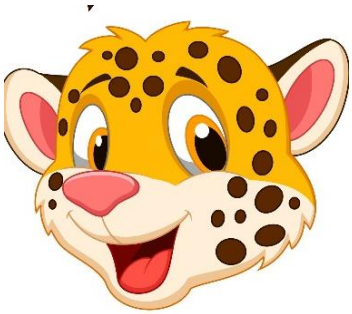

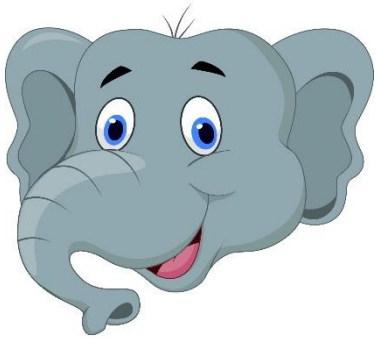

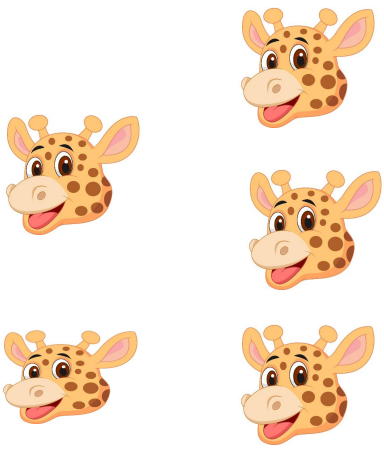

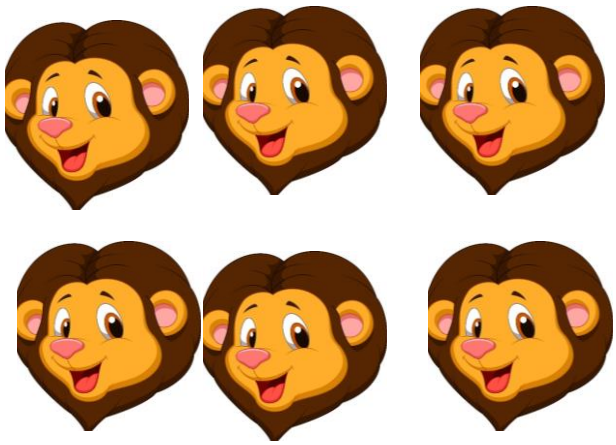

כל הזכויות שמורות לאלי ג'ורנו

הַתְאָמַת כַּמּוּת לַמִּסְפָּר

הקיפו את התמונה המתאימה למספר.

7

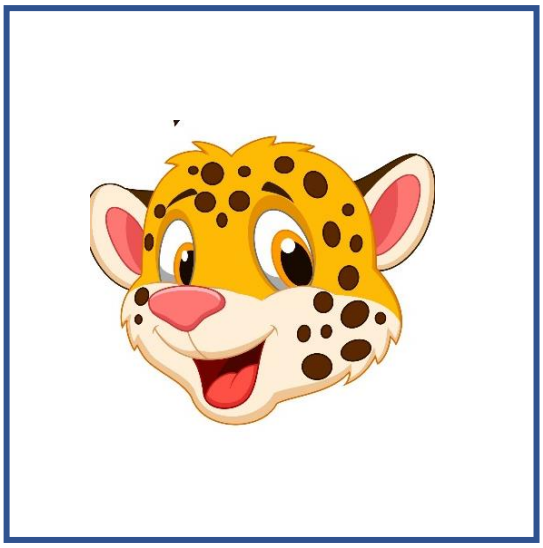

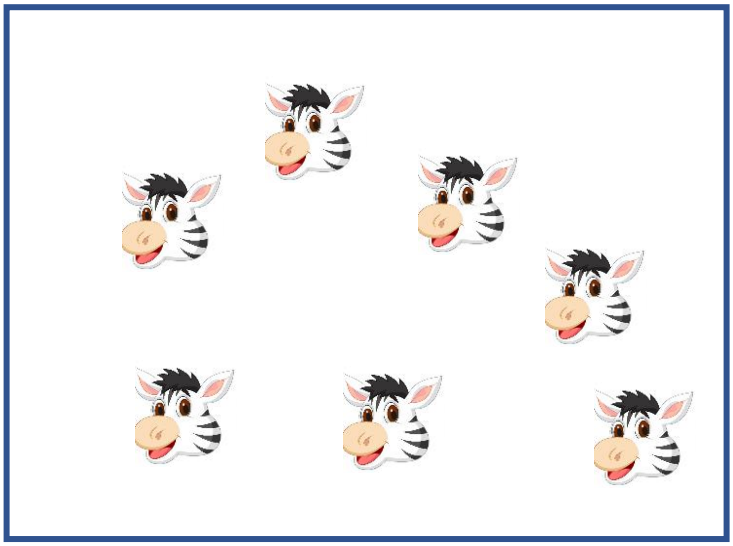

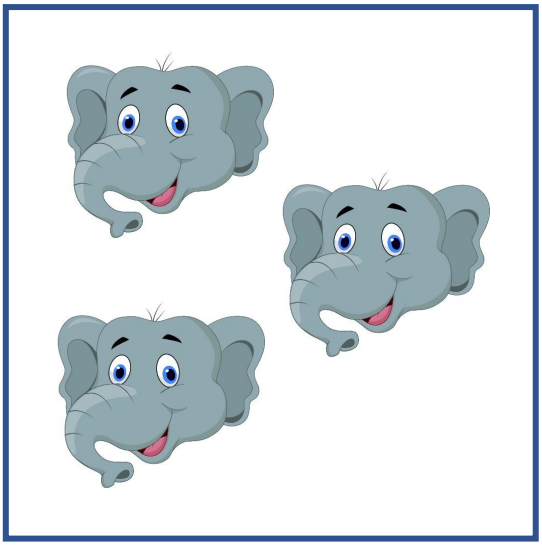

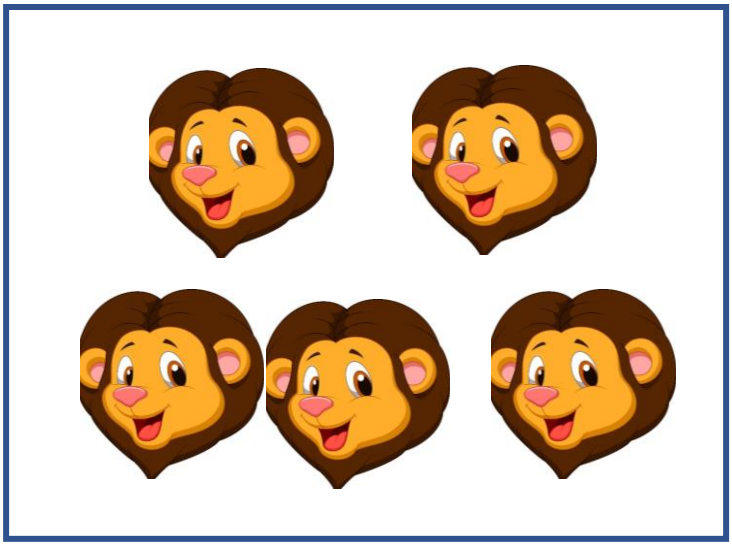

כל הזכויות שמורות לאלי ג'ורנו

הַתְאָמַת כַּמּוּת לַמִּסְפָּר

הקיפו את התמונה המתאימה למספר.

8

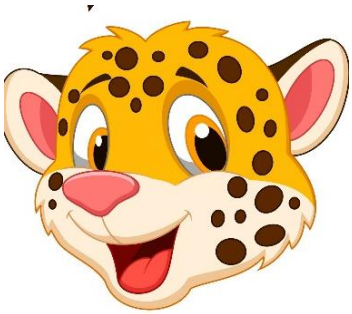

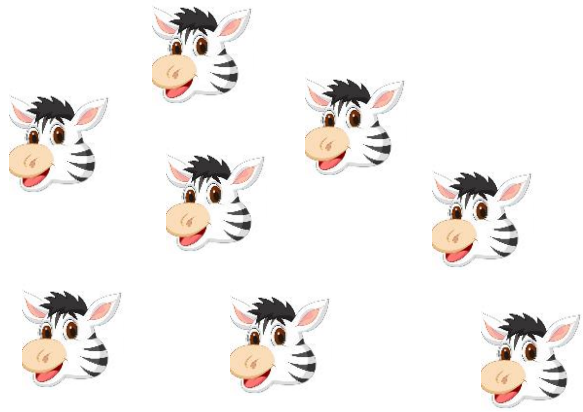

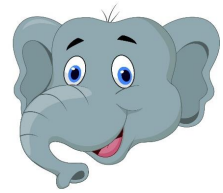

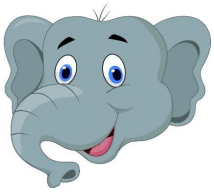

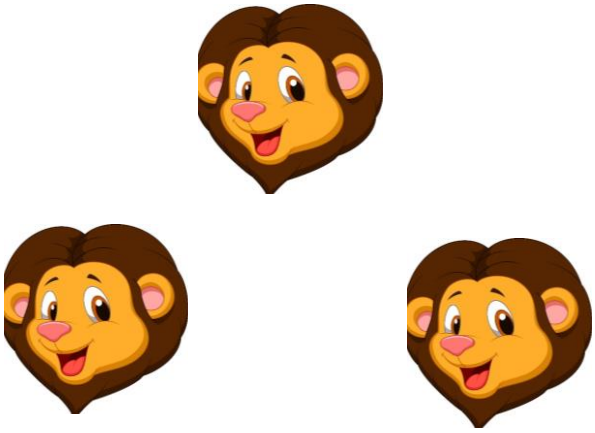

כל הזכויות שמורות לאלי ג'ורנו

הַתְאָמַת כַּמּוּת לַמִּסְפָּר

הקיפו את התמונה המתאימה למספר.

9

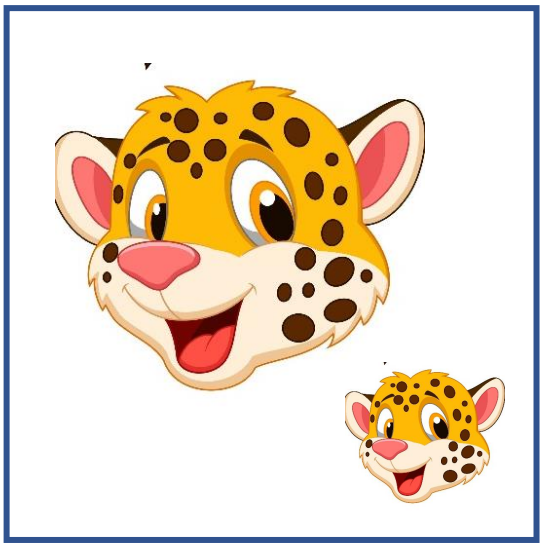

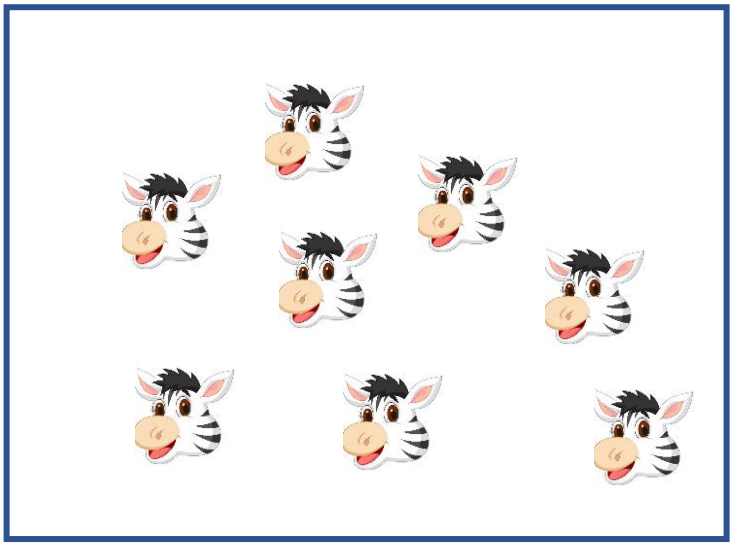

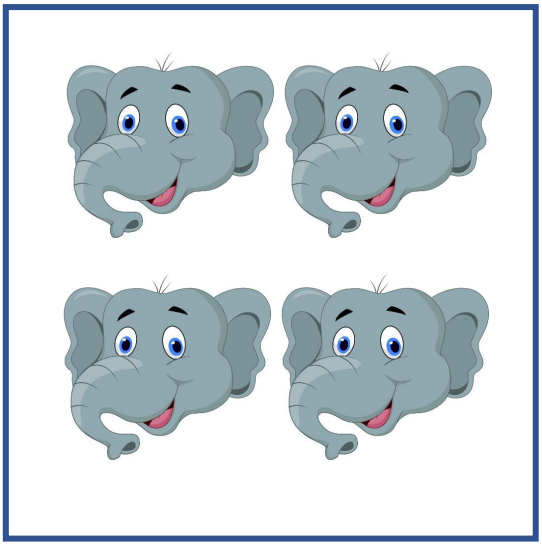

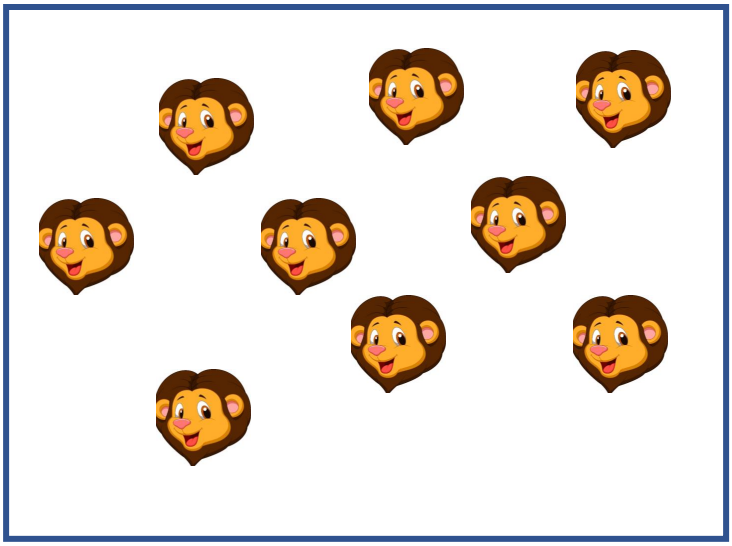

כל הזכויות שמורות לאלי ז'ורנו

הַתְאָמַת כַּמּוּת לַמִּסְפָּר

הקיפו את התמונה המתאימה למספר.

10

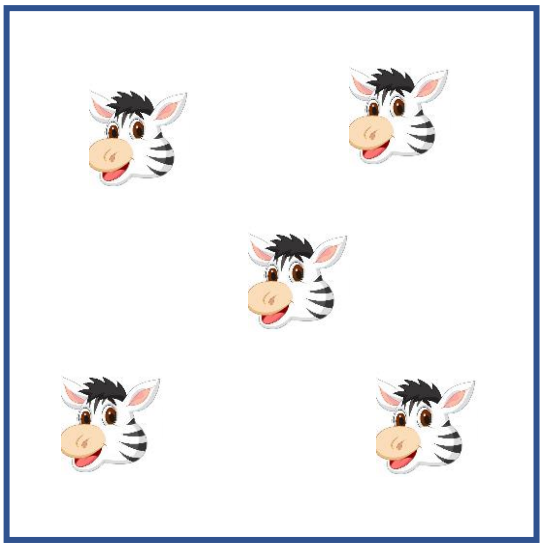

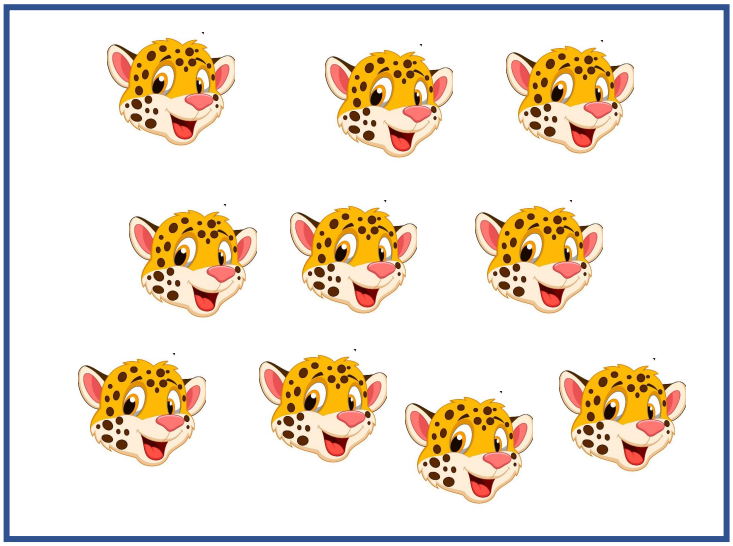

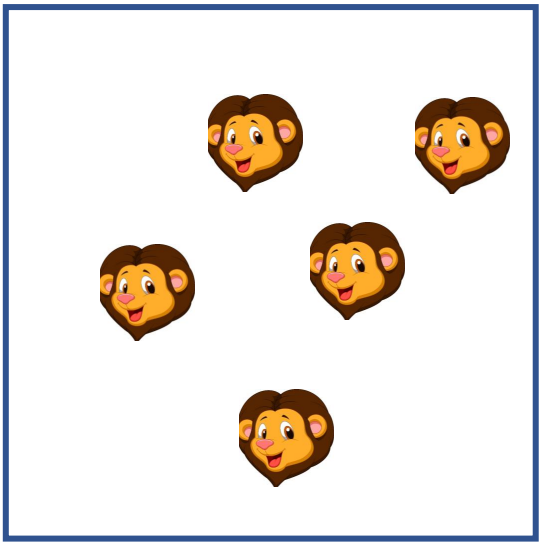

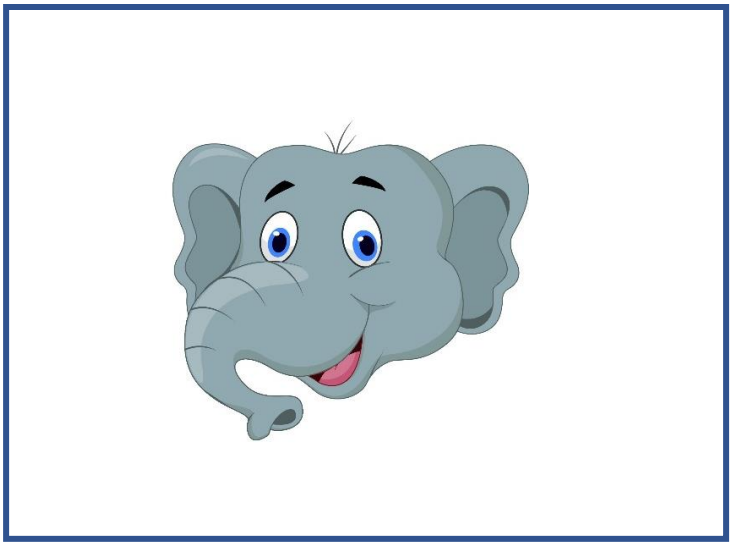

כל הזכויות שמורות לאלי ג'ורנו

צבעו לפי הדוגמה:

1

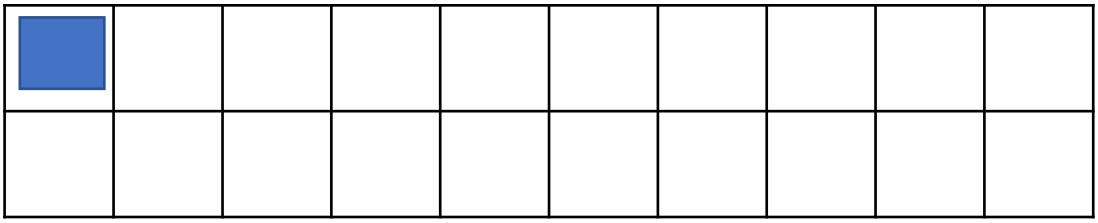

2

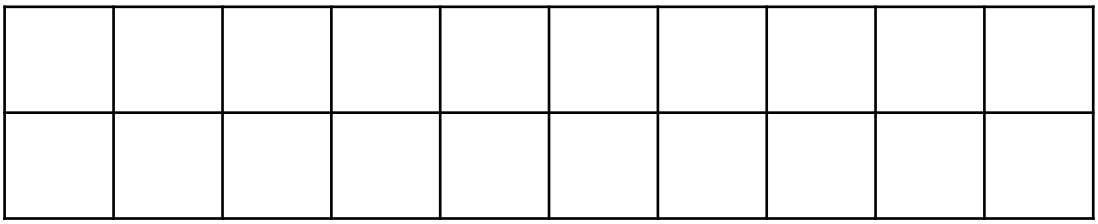

3

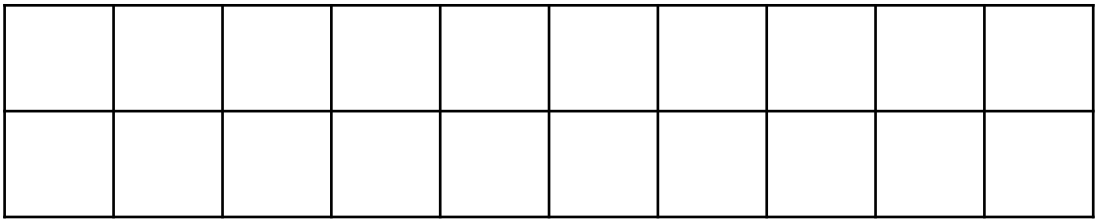

4

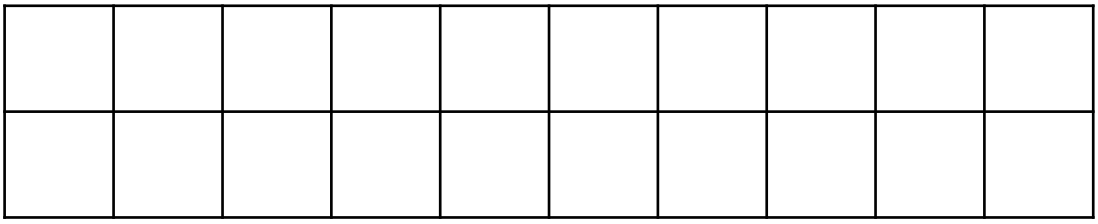

5

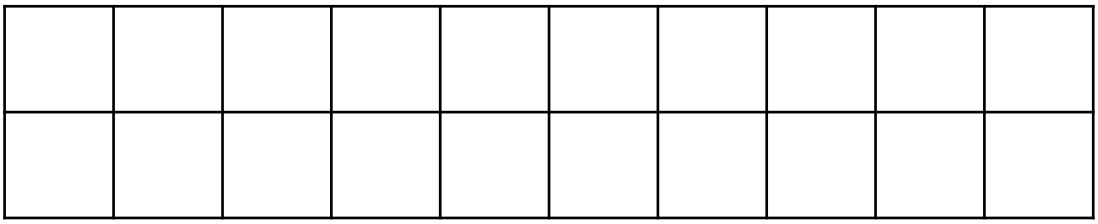

6

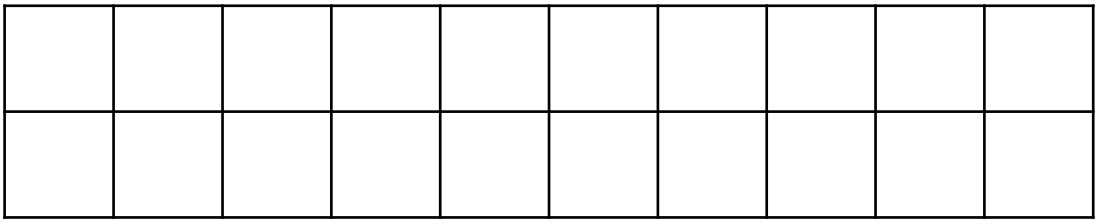

כל הזכויות שמורות לאלי ג'ורנו

צבעיו לפי הדוגמה:

7

8

9

10

11

12

כל הזכויות שמורות לאלי ג'ורנו

צבעו ופתרו אתה תרגילים

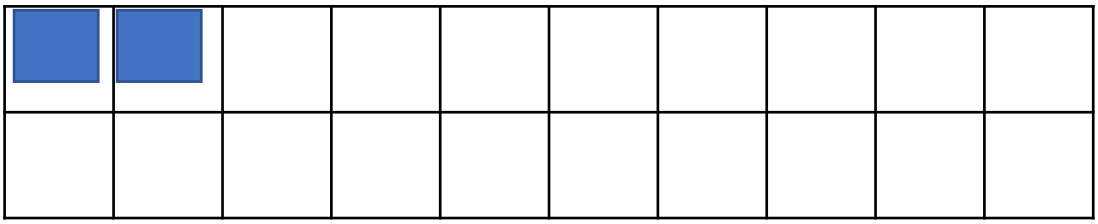

1+1=

2+1=

3+4=

5+2=

כל הזכויות שמורות לאלי ג'ורנו

צבעו ופתרו אתה תרגילים

6+1=

2+7=

8+4=

5+5=

כל הזכויות שמורות לאלי צ'ורנו

צבעו ופתרו אתה תרגילים

6+1=

2+7=

8+4=

5+5=

כל הזכויות שמורות לאלי צ'ורנו

צבעו ופתרו אתה תרגילים

3+7=

9+1=

10+4=

9+5=

כל הזכויות שמורות לאלי ג'ורנו

צבעו ופתרו אתה תרגילים

4+3+2=

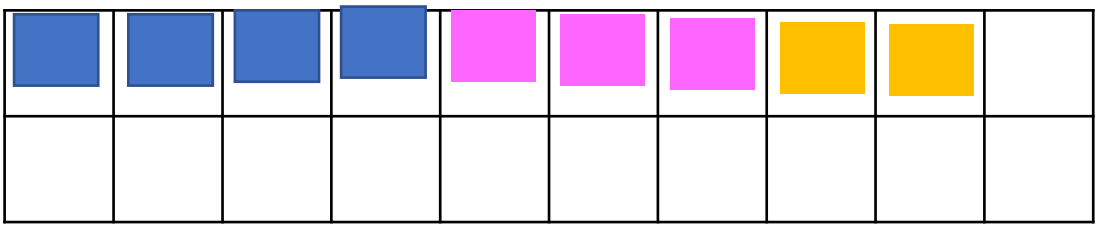

1+5+3=

9+2+5=

6+3+1=

כל הזכויות שמורות לאלי ג'ורנו

צבעו ופתרו אתה תרגילים

1+8+2=

3+9+3=

7+2+3=

5+7+1=

כל הזכויות שמורות לאלי ג'ורנו

צבעו ופתרו אתה תרגילים

9+1+4=

2+4+3=

5+1+6=

3+5+2=

כל הזכויות שמורות לאלי ג'ורנו

השלימו את המספרים החסרים:

המספר הקודם למספר שלם

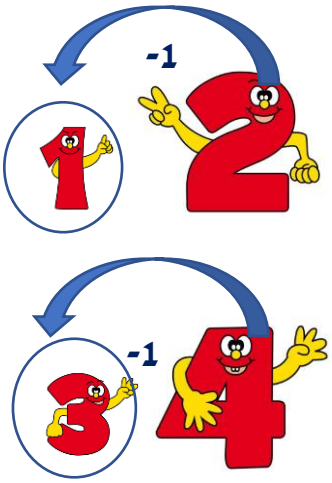

מספר הקטן ממנו ב-1

המספר העוקב למספר שלם

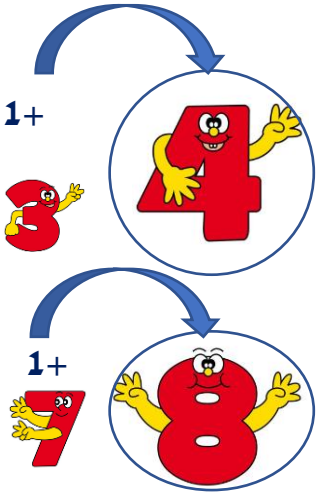

מספר הגדול ממנו ב-1

כל הזכויות שמורות לאלי ג'ורנו

מִסְפַּר עוֹקֵב

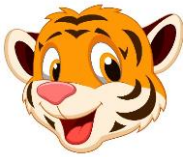

	2	1

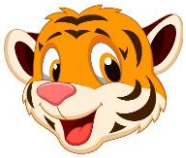

	4	3

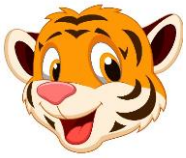

	7	6

כל הזכויות שמורות לאלי ז'ורנו

מִסְפַּר עוֹקֵב

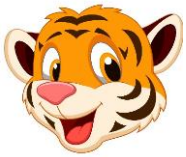

	8	7

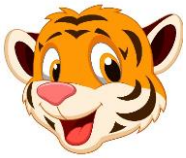

	10	9

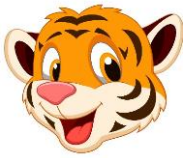

	1	0

כל הזכויות שמורות לאלי ג'ורנו

מִסְפַּר עוֹקֵב

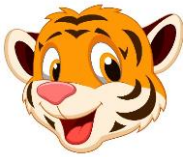

	6	5

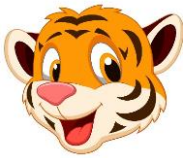

	5	4

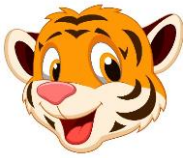

	3	2

כל הזכויות שמורות לאלי ג'ורנו

מי נמצא ביו המספר ... למספר....

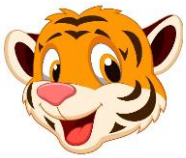

0		2

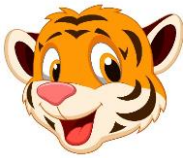

4		6

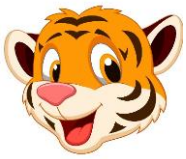

1		3

כל הזכויות שמורות לאלי ג'ורנו

מי נמצא ביו המספר ... למספר....

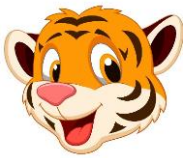

3		5

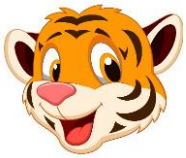

8		10

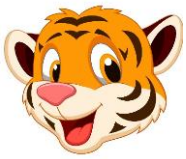

7		9

כל הזכויות שמורות לאלי ז'ורנו

מִסְפַּר קֹדֶם

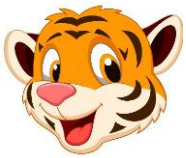

	5	6

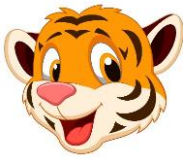

	3	4

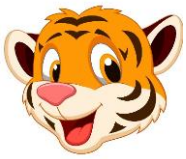

	1	2

כל הזכויות שמורות לאלי ז'ורנו

מִסְפַּר קֹדֶם

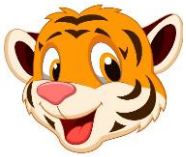

	7	8

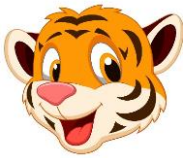

	4	5

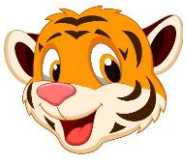

	8	9

כל הזכויות שמורות לאלי ג'ורנו